صبح جمعه
۹۸/۱۲/۹

بنیاد علمی آموزشی قلم‌چی

سال یازدهم انسانی

۱۹ اسفند ماه ۹۸

نام و نام خانوادگی: شماره داوطلبی:

تعداد سؤال: ۱۵۰ مدت پاسخ‌گویی: ۱۶۵ دقیقه

نام درس	تعداد سؤال	شماره‌ی سؤال	شماره‌ی صفحه	زمان پاسخ‌گویی
فارسی و نگارش (۲)	۲۰	۱-۲۰	۴-۷	۲۰ دقیقه
عربی زبان قرآن (۲)	۱۰	۲۱-۳۰	۸-۹	۱۵ دقیقه
دین و زندگی (۲)	۱۰	۳۱-۴۰	۱۰-۱۱	۲۰ دقیقه
دین و زندگی (۲) (شاهد «گواه»)	۱۰	۴۱-۵۰	۱۲-۱۳	
زبان انگلیسی (۲)	۲۰	۵۱-۷۰	۱۴-۱۵	۲۰ دقیقه
ریاضی و آمار (۲)	۱۰	۷۱-۸۰	۱۶-۱۷	۲۰ دقیقه
ریاضی و آمار (۲) (شاهد «گواه»)	۱۰	۸۱-۹۰	۱۸	
علوم و فنون ادبی (۲)	۱۰	۹۱-۱۰۰	۱۹-۲۰	۱۵ دقیقه
تاریخ (۲)	۱۰	۱۰۱-۱۱۰	۲۱-۲۲	۱۰ دقیقه
جغرافیا (۲)	۱۰	۱۱۱-۱۲۰	۲۳-۲۴	۱۰ دقیقه
جامعه‌شناسی (۲)	۱۰	۱۲۱-۱۳۰	۲۵-۲۶	۱۰ دقیقه
فلسفه	۱۰	۱۳۱-۱۴۰	۲۷-۲۸	۱۰ دقیقه
روان‌شناسی	۱۰	۱۴۱-۱۵۰	۲۹-۳۰	۱۵ دقیقه
نظرخواهی حوزه	۱۰	۲۸۹-۲۹۸	۳۱	-

برای دیدن تحلیل آزمون امروز و آگاهی یافتن از ویژگی‌ها و نکات آموزشی آزمون بعدی همین امروز به سایت www.kanoon.ir مراجعه نمایید.

پدیدآورندگان آزمون

طراحان:

نام درس	نام طراحان
فارسی (۲)	حسین پرهیزگار، حسن پارسیار، اسماعیل تشیعی، داود تالشی، محمدجواد قورچیان، ابراهیم رضایی‌مقدم، فاطمه غلامی
عربی زبان قرآن (۲)	مریم آقایاری، علی‌اکبر ایمان‌پرور، درویشعلی ابراهیمی، ابراهیم رحمانی‌عرب، خالد مشیرپناهی
دین و زندگی (۲)	ابوالفضل احدزاده، محمد آقاصالح، محمد رضایی بقا، فردین سماقی، محمدرضا فرهنگیان، فرشته کیانی، شاهد «گواه»
زبان انگلیسی (۲)	عبدالرشید شفیعی، علی شکوهی، محمد رحیمی نصرآبادی، میرحسین زاهدی، سپیده عرب، مهدی محمدی
ریاضی و آمار (۲)	هادی پلاور، محمد بحیرایی، امیرزراندوز، امیر محمودیان، شاهد «گواه»
علوم و فنون ادبی (۲)	سعید جعفری، ابراهیم رضایی‌مقدم، سمیه قان‌ییلی، عارفه‌سادات طباطبایی‌نژاد، اعظم نوری‌نیا
تاریخ (۲)	سکینه‌سادات سعیدیان، مهدی کاردان، علی‌محمد کریمی، آزاده میرزائی، حبیبه محبی
جغرافیا (۲)	مهدی کاردان، آزاده میرزائی، حبیبه محبی، آذر نوری بروجردی
جامعه‌شناسی (۲)	کامران اله‌مرادی، محمدابراهیم مازنی، آزاده میرزائی، حبیبه محبی
فلسفه	سیدمحمدرضا آذرکسب، راحله بابائی صومعه‌کبودین، کوثر دستورانی، محمدعرفان هوشیاری
روان‌شناسی	هژبر رحیمی، کوثر دستورانی، وحید دهقان، مهسا عفتی، آزاده میرزائی

گزینشگران و ویراستاران:

نام درس	گزینشگر	مسئول درس	ویراستار استاد	ویراستار دانشجو	مسئول‌درس مستندسازی
فارسی (۲)	محمدجواد قورچیان	محمدجواد قورچیان	الهام محمدی	ـــــ	الناز معتمدی
عربی زبان قرآن (۲)	مریم آقایاری	مریم آقایاری	حسام حاج‌مؤمن، اسماعیل یونس‌پور		لیلا ایزدی
دین و زندگی (۲)	فرشته کیانی	فرشته کیانی	سکینه گلشنی	محمد آقاصالح	زهره قموشی
زبان انگلیسی (۲)	آیلین درخورد	آیلین درخورد	ـــــ	ـــــ	فاطمه فلاحت‌پیشه
ریاضی و آمار (۲)	حمید زرین‌کفش	حمید زرین‌کفش	محمد بحیرایی		حسین اسدزاده
علوم و فنون ادبی (۲)	اعظم نوری‌نیا	اعظم نوری‌نیا	حسن وسکری، الهام محمدی		الناز معتمدی
تاریخ (۲)	حبیبه محبی	حبیبه محبی	ـــــ		محدثه پرهیزکار
جغرافیا (۲)					
جامعه‌شناسی (۲)	محمدابراهیم مازنی	محمدابراهیم مازنی	حبیبه محبی	کوثر دستورانی	زهره قموشی
فلسفه	کوثر دستورانی	کوثر دستورانی	ـــــ	محمدعرفان هوشیاری	
روان‌شناسی	هژبر رحیمی	هژبر رحیمی		کوثر دستورانی	

گروه فنی و تولید

مدیر گروه: لیلا فیروزی (اختصاصی) — معصومه علیزاده (عمومی)

مسئول دفترچه: حبیبه محبی (اختصاصی) — معصومه شاعری (عمومی)

حروف‌نگاری و صفحه‌آرایی: مهشید ابوالحسنی

مدیر واحد مستندسازی و مطابقت با مصوبات: فاطمه رسولی‌نسب

مسئول دفترچه‌ی مستندسازی: فریبا رئوفی

نظارت چاپ: سوران نعیمی

فارسی و نگارش [۲]

فارسی [۲]
ادبیات انقلاب اسلامی
(بانگ جرس، یاران عاشق)
صفحه‌ی ۸۷ تا ۹۷
وقت پیشنهادی: ۲۰ دقیقه

هدف‌گذاری قبل از شروع هر درس در دفترچهٔ سؤال

لطفاً قبل از شروع پاسخ‌گویی به سؤال‌های درس **فارسی (۲)**، هدف‌گذاری چند از ۱۰ خود را بنویسید:
از هر ۱۰ سؤال به چند سؤال می‌توانید پاسخ صحیح بدهید؟
عملکرد شما در آزمون قبل چند از ۱۰ بوده است؟
هدف‌گذاری شما برای آزمون امروز چیست؟

چند از ۱۰ آزمون قبل	هدف‌گذاری چند از ۱۰ برای آزمون امروز

۱- معنای درست واژه‌های «بار ـ جرس ـ کران ـ وادی» به‌ترتیب در گزینهٔ ... آمده است.

۱) اجازه ـ طبل ـ ساحل ـ سرزمین
۲) شرفیابی ـ زنگ ـ طرف ـ کوه
۳) اجازه ـ زنگ ـ جهت ـ مرحله
۴) رخصت ـ زنگ ـ کنار ـ سرزمین

۲- در همهٔ گزینه‌ها به‌جز گزینهٔ ... معنای همهٔ واژگان صحیح است.

۱) آدینه (روز جمعه) ـ بیعت (عهد)
۲) چنبر (حلقه) ـ روحانی (ملکوتی)
۳) مدار (ریسمان) ـ منکِر (ناباور)
۴) انکار (نپذیرفتن) ـ رَستن (رها شدن)

۳- در کدام گزینه غلط املایی مشهود است؟

۱) این عصا از دوزخ آمد چاشنی / که هلا بگریز اندر روشنی
۲) ای گنج نوشدارو با خستگان نگه کن / مرهم به دست و ما را مجروح می‌گزاری
۳) بُوَدم چو رشحه دلی غمین، اَلم و فراق تو در کمین / نشوی به درد و الم قرین، گر از این آلَم برهانی‌ام
۴) عاشقی از فرط عشق آشفته بود / بر سر خاکی به زاری خفته بود

۴- در کدام گزینه غلط املایی وجود دارد؟

۱) محوطهٔ آفتابی انقلاب
۲) سنگ خارا
۳) تور سینین
۴) فرعونیان و قبطیان

۵- آرایه‌های بیت زیر در کدام گزینه آمده است؟

«اگر چه کاسهٔ مستان شکست بر سرِ من / دلم چو لاله هوای قدح ز سر نگذاشت»

۱) تشبیه، تناقض، اغراق، تشخیص
۲) مجاز، تشخیص، کنایه، جناس
۳) تشبیه، استعاره، تضاد، ایهام
۴) مجاز، تشبیه، اغراق، تضاد

پیام مشاوره‌ای: برای تشخیص آرایهٔ حس‌آمیزی، صرفاً به معنای ظاهری عبارت اکتفا کنید. در بعضی موارد، توجه به مفهوم کنایی عبارت، باعث گمراهی شما می‌شود. برای مشاهدهٔ مثال به مطلبی که در سایت کانون با عنوان تشخیص آرایهٔ حس‌آمیزی قرار دادم، مراجعه کنید.

۶- آرایه‌های نوشته شده در برابر همهٔ گزینه‌ها درست است به‌جز ... .

۱) زردرویی می‌کشم زان طبع نازک بی‌گناه / ساقیا جامی بده تا چهره را گلگون کنم (مجاز ـ حس‌آمیزی)

۲) نه این زمان دل حافظ در آتش هوس است / که داغدار ازل همچو لالهٔ خودروست (واج‌آرایی ـ تشبیه)

۳) نمی گردد حریف نفس سرکش، عقل دریا دل / چگونه زیردست خویش سازد، آب، روغن را (استعاره ـ کنایه)

۴) با چنین حیرتم از دست بشد صرفهٔ کار / در غم افزوده‌ام آنچ از دل و جان کاسته‌ام (پارادوکس ـ مراعات نظیر)

۷- ترتیب توالی ابیات زیر براساس داشتن آرایه‌های «جناس، تناقض، استعاره، حسن تعلیل» در کدام گزینه درست آمده است؟

الف) گفتمش: چون طبع من قد تو موزون است، گفت: / طبع موزون تو هم، از قدّ موزون من است

ب) غلام همت آن رند عافیت سوزم / که در گدا صفتی، کیمیاگری داند

ج) ز قدر من، آن‌گاه آگاه گردی / که با من به درگاه صاحب درآیی

د) عمر دوباره یافت زلیخا ز ماه مصر / اوقات به که صرف عزیزان کند کسی

۱) ج، ب، د، الف ۲) ج، الف، د، ب ۳) الف، ب، ج، د ۴) الف، ج، ب، د

۸- بیت زیر به‌ترتیب، فاقد کدام آرایه و دارای کدام آرایه است؟

«من از رنگ صلاح آن دم به خون دل بشستم دست / که چشم باده پیمایش صلا بر هوشیاران زد»

۱) تشخیص ـ حس‌آمیزی ۲) جناس ـ استعاره ۳) تلمیح ـ مجاز ۴) تشبیه ـ تناقض

۹- همهٔ گزینه‌های زیر آرایه‌های «تلمیح و تشبیه» دارند، به‌جز گزینهٔ ... .

۱) آنکه در جام خضر آب بقا ریخته است / به لب تشنهٔ ما زهر فنا ریخته است

۲) یا رب این آتش که در جان من است / سرد کن، زان سان که کردی بر خلیل

۳) یوسف گم گشته باز آید به کنعان غم مخور / کلبهٔ احزان شود روزی گلستان غم مخور

۴) عطا از خلق چون جویی، گر او را مال‌ده گویی / به سوی عیب چون پویی، گر او را غیب‌دان بینی

۱۰- در عبارت زیر به‌ترتیب چند ترکیب وصفی و چند ترکیب اضافی یافت می‌شود؟

«اندک اندک جلوه‌هایی از تقدیر درخشان این نهضت به ملّت ما لبخند زد. حلول این صبح روشن را بزرگ می‌داریم و یاد ایثارگران سهیم در این حماسهٔ سترگ را ـ تا همیشه ـ در خاطرهٔ خویش به تابناکی پاس خواهیم داشت.»

۱) شش ـ پنج ۲) هفت ـ چهار ۳) هفت ـ پنج ۴) شش ـ چهار

۱۱- تعداد جمله‌ها در کدام گزینه بیشتر است؟

۱) در تنگنای حیرتم از نخوت رقیب / یا رب مباد آن‌که گدا معتبر شود

۲) به لابه گفتمش ای ماهرخ چه باشد اگر/ به یک شکر ز تو دل خسته‌ای بیاساید

۳) نیکنامی خواهی ای دل با بدان صحبت مدار / خود پسندی جان من برهان نادانی بود

۴) خوشا دلی که مدام از پی نظر نرود / به هر درش که بخوانند بی‌خبر نرود

۱۲- نقش دستوری واژه‌های مشخص شده به‌ترتیب در کدام گزینه درست بیان شده است؟

آبی تر از آنیم که بی‌رنگ بمیریم / از شیشه نبودیم که با سنگ بمیریم

فرصت بده ای روح جنون تا غزل بعد / در غیرت ما نیست که در ننگ بمیریم

۱) مسند، متمم، مفعول، متمم
۲) متمم، مسند، نهاد، نهاد
۳) قید، مسند، مفعول، نهاد
۴) مفعول، متمم، نهاد، نهاد

۱۳- در کدام بیت واژه‌ای با ساختمان صفت فاعلی نیامده است؟

۱) خرم تن او که چون روانش / از تن برود سخن روان است

۲) عجب در آن سر زلف معنبر مفتول (پیچیده) / که در کنار تو خسبد چرا پریشان است

۳) زن و فرزند و یار و پیوند / برادر خواندگان کاروانند

۴) تا چند گویی ما و بس،کوته کن ای رعنا و بس / نه خود تویی زیبا و بس، ما نیز هم بد نیستیم

۱۴- در کدام بیت نقش تبعی وجود ندارد؟

۱) ما خود نمی‌رویم دوان از قفای کس / آن می‌برد که ما به کمند وی اندریم

۲) بر رهگذرت بسته‌ام از دیده دو صد جوی / تا بو که تو چون سرو خرامان به درآیی

۳) دلا منال ز بیداد و جور یار که یار / تو را نصیب همین کرده است و این دادست

۴) به بال و پر مرو از ره که تیر پرتابی / هوا گرفت زمانی ولی به خاک نشست

۱۵- مفهوم بیت زیر از ابیات کدام گزینه دریافت می‌شود؟

«تنگ است ما را خانه تنگ است ای برادر / بر جای ما بیگانه ننگ است ای برادر»

الف) آشنا کآزار یاران جست، او بیگانه است / مادری کآسیب طفلان خواست او مادندر (=زن پدر) است

ب) بگو به دوست نشاید نهاد پای امید / به خانه‌ای که در آن سر کشید بیگانه

ج) فرو مایه بیگانه بهتر که دوست / که دوری ز زنبور و کژدم نکوست

د) خانه ات یکسره ویرانه شد ای ایرانی / مسکن لشگر بیگانه شد ای ایرانی

۱) الف و ج
۲) الف و د
۳) ب و د
۴) ب و ج

۱۶- مفهوم مقابل مصراع دوم بیت زیر از کدام بیت دریافت می‌شود؟

«جانان من برخیز و آهنگ سفر کن / گر تیغ بارد، گو ببارد، جان سپر کن»

۱) بتا چون غمزه‌ات ناوک فشاند / دل مجروح من پیشش سپر باد

۲) جانا کدام سنگ دل بی‌کفایتی است / کاو پیش زخم تیغ تو جان را سپر نکرد

۳) عاشق چه کند گر نکشد بار ملامت / با هیچ دلاور سپر تیر قضا نیست

۴) عدو چو تیغ کشد من سپر بیندازم / که تیغ ما به جز از ناله‌ای و آهی نیست

۱۷- مفهوم عبارت «ما در سایهٔ خورشیدی ترین مرد قرن به بار عام رحمت الهی راه یافتیم.» با کدام گزینه ارتباط معنایی است؟

۱) ستاره‌ای بدرخشید و ماه مجلس شد / دل رمیدهٔ ما را انیس و مونس شد

۲) با من بیا همسفر باش تا دور تا قلهٔ نور / در این سفر دست عشق است پشت و پناه من و تو

۳) مردی تذرو (قره قاول) کشته را پرواز داده / اسلام را در خاموشی آواز داده

۴) دیدم شبان خفته را تبدار دیدم / برخفتهٔ شب شبروی بیدار دیدم

۱۸- مفهوم کدام بیت با سایر ابیات متفاوت است؟

۱) می نال چنان که نشنوند آوازت / می سوز چنان‌که بر نیاید دودت

۲) از جانب دوست سر زد این سوز و گداز / تا در نگرفت شمع پروانه نسوخت

۳) مگو سوخت جان من از فرط عشق / خموشی است هان، اولین شرط عشق

۴) ز آتش پنهان عشق، هر که شد افروخته / دود نخیزد از او چون نفس سوخته

۱۹- مفهوم بیت «ای مرغ سحر عشق ز پروانه بیاموز / کان سوخته را جان شد و آواز نیامد» با همهٔ گزینه‌ها به‌جز ... قرابت مفهومی دارد.

۱) تا فضل و عقل بینی بی‌معرفت نشینی / یک نکته‌ات بگویم خود را مبین و رَستی

۲) عاشقان اندر عدم خیمه زدند / چون عدم یک رنگ و نقش واحدند

۳) عشق پوشیده بود و صبر نماند / پرده برداشتم ز اسرارش

۴) عاشقان را کار نبود با وجود / عاشقان را هست بی‌سرمایه سود

۲۰- عبارت نوشته شده در مقابل کدام بیت مفهوم و منظور اصلی آن بیت را بیان نمی‌کند؟

۱) بی‌تو می‌گویند تعطیل است کار عشق بازی / عشق اما کی خبر از شنبه و آدینه دارد (عشق فقط با تو معنا می‌یابد)

۲) جغد بر ویرانه می‌خواند به انکار تو اما / خاک این ویرانه‌ها بویی از آن گنجینه دارد (وجود تو غیر قابل انکار است)

۳) خواستم از رنجش دوری بگویم یادم آمد / عشق با آزار خویشاوندی دیرینه دارد (لزوم تحمل رنج و سختی در عشق)

۴) در هوای عاشقان پر می‌کشد با بی‌قراری / آن کبوتر چاهی زخمی که او در سینه دارد (انتظار ظهور توأم با بی‌قراری)

عربی زبان قرآن [۲]

تأثیر اللّغة الفارسیّة علی اللّغة العربیة

المعرفة و النکرة، ترجمة الفعل

المضارع (۱)، تمارین درس ۴

کل درس (۴)

صفحه‌ی ۴۵ تا ۵۹

وقت پیشنهادی: ۱۵ دقیقه

هدف‌گذاری قبل از شروع هر درس در دفترچهٔ سؤال

لطفاً قبل از شروع پاسخ‌گویی به سؤال‌های درس **عربی زبان قرآن (۲)**، هدف‌گذاری چند از ۱۰ خود را بنویسید:
از هر ۱۰ سؤال به چند سؤال می‌توانید پاسخ صحیح بدهید؟
عملکرد شما در آزمون قبل چند از ۱۰ بوده است؟
هدف‌گذاری شما برای آزمون امروز چیست؟

چند از ۱۰ آزمون قبل	هدف‌گذاری چند از ۱۰ برای آزمون امروز

■ عیِّن الصّحیح فی التّرجمة أو التّعریب: (۲۱-۲۴)

۲۱- «هَلْ تَعلَمینَ أنَّ رَبَّکِ الرّحْمانُ هُو الّذی خَلَقَ الإنسانَ و عَلَّمَهُ القُرآنَ و عَلَّمَهُ البَیانَ أیضاً؟»: آیا ...

۱) می‌دانی که پروردگار بخشاینده تو همان کسی است که انسان را خلق نمود و قرآن را به وی یاد داد و نیز سخن‌گفتن را به او آموخت؟

۲) می‌دانی که پروردگار بخشنده‌ات همان کسی است که انسان را آفرید و به وی قرآن را آموخت و سخن‌گفتن را به وی یاد داد؟

۳) می‌دانید که پروردگار بخشاینده ما همان کسی است که خلق کرد انسان را و قرآن را به او آموزش داد و صحبت کردن را نیز به او آموخت؟

۴) می‌دانید که پروردگار بخشاینده‌تان همان کسی است که آفریننده انسان و آموزنده قرآن به وی است و نیز آموزنده سخن‌گفتن به او است؟

۲۲- «إنَّ الْمُفرَداتِ الفارسیَّة الّتی قَد نُقِلَتْ إلَی العَربیَّةِ عَلَی مَرِّ العُصُورِ کَثیرةٌ حَیثُ أنَّها لا تُعَدُّ!»:

۱) همانا کلمه‌های فارسی به عربی در گذر زمان‌ها، فراوان هستند به گونه‌ای که آنها شمارش نخواهند شد!

۲) همانا واژگان بسیاری در گذر زمان از فارسی به عربی منتقل شده‌اند به‌طوری که به شمار نمی‌آیند!

۳) واژگان فارسی‌ای که در گذر زمان‌ها به عربی منتقل شده‌اند، زیاد هستند به طوری که آنها شمارش نمی‌شوند!

۴) کلمه‌هایی که از فارسی به عربی در گذر دوران‌ها منتقل شده‌اند، فراوان و غیرقابل شمارش هستند!

۲۳- عیِّن الخطأ:

۱) «ذَهَبت إلی المکتبةِ لأُطالِعَ کتاباً علمیّاً حَول حیاة الحَیَوانات.»: به کتابخانه رفتم تا کتابی علمی درباره زندگی حیوانات مطالعه کنم.

۲) «عَلینا بالذَّهاب إلی المَلعَبِ قبل أن یَمتَلِئَ من المُتفَرِّجینَ.»: ما باید به ورزشگاه برویم قبل از این‌که از تماشاچیان پُر شود.

۳) «عالِمٌ یُنتَفَعُ بِعِلمِهِ، خیرٌ من ألفِ عابدٍ.»: دانشمندی که با علمش سود می‌رساند، بهتر از هزاران عبادت کننده است.

۴) «أکرِموا والَدَیکم فی جمیع الأحوال أیُّها الصِّغار!.»: پدر و مادرتان را در همه حال‌ها گرامی بدارید ای کودکان!

۲۴- «به روستا رسیدم و صدایی عجیب را آن‌جا شنیدم.»:

۱) وَصَلتُ إلی قَریةٍ و سَمعتُ صوتاً عجیباً هُناک.

۲) وصلتُ إلی القَریةِ و سَمعتُ أصواتاً عجیبةً هُنا.

۳) وَصلتُ إلی القَریةِ و سَمِعتُ صوتاً عجیباً هُناکَ.

۴) وَصلتُ إلی قریةٍ و سَمعتُ الصَّوتَ العَجیبَ هُنا.

۲۵- عیِّن الخطأ حَسَبَ الحقیقة و الواقع:

۱) الجَوّ فی أردبیل فی الشّتاءِ باردٌ جداً.

۲) الأهرام تقع فِی بلادِ مصرَ و نحن نراها حتّی الآن.

۳) نُشاهد أبنیةً جمیلةً فوق کلّ الأنهار فی بلادنا.

۴) الحافلة إحَدی الوسائل للذّهاب إلی المدرسة للطلّاب و المعلّمین.

پیام مشاوره‌ای: در ترجمه فعل‌های مضارع در جملات به حروفی که بر سرشان آمده و نیز به قرائنی که در جمله وجود دارد دقّت داشته باشید. چون حروف و قرائن جمله می‌توانند باعث تغییر در معنای فعل مضارع شوند.

۲۶- عیِّن الکلمتین المتضادَّتین:

۱) اِشتقَّ / أخذ ۲) شارَکَ / دَخَلَ ۳) تَغیَّرَ / تَحوَّلَ ۴) اِزدادَ / نَقَصَ

۲۷- عیِّن الصَّحیح للفراغ: «... قطعةُ قُماشٍ تُوضَعُ عَلَی السَّریرِ.»

۱) الشَّرشَفُ ۲) المُستَوصفُ ۳) ضَغطُ الدَّمِ ۴) المُعجَم

۲۸- عیّن الخطأ حَول الأفعال فی هذه العبارة علی التّرتیب:

«الطّالب یستمعُ إلی کلام المعلّم و یُکرمُه و یوافق أن یَتعلَّم دروسَه بدقّةٍ فی الصّفّ.»

۱) من باب «اِستفعال»، أمره «اِستَمِعْ» و اسم فاعلهُ «مُستمِع»

۲) من باب «إفعال» بزیادة حرفٍ زائدٍ و یحتاج إلی المفعول

۳) مزید ثلاثیّ من باب «مفاعلة» و اسم فاعله المُوافِق

۴) مزید ثلاثیّ بزیاده حرفین، من باب «تَفعُّل»

۲۹-عیِّن ما لیس فیه معرَّف بالعَلَمیّة:

۱) ﴿یُریدونَ أن یُبدِّلوا کلامَ اللهِ﴾

۲) حینَما شاهَدتُ هذا المَشهَدَ تَعجَّبتُ کثیراً.

۳) سَافَرَ محمّدٌ إلی مدینة مَشهَد أمسِ.

۴) ﴿أرسَلنا إلی فرعونَ رسولاً﴾

۳۰-عیِّن الفعل المضارع یَدُلُّ مَعناهُ عَلَی المُستَقبَلِ المنفیّ:

۱) مِن أخلاقِ الجاهلِ الإجابَةُ قَبلَ أن یَسمَعَ.

۲) ﴿ما یُریدُ اللهُ لِیَجعَلَ عَلَیکُم مِن حَرَجٍ﴾

۳) ﴿لِکَیلا تَحزَنوا عَلی ما فاتَکُمْ﴾

۴) ﴿لَن تَنالوا البِرَّ حَتّی تُنفِقُوا مِمّا تُحِبُّونَ﴾

دین و زندگی [۲]

تفکر و اندیشه
(امیای ارزش‌های راستین، جهاد در راستای ولایت ظاهری)
صفحه‌ی ۱۲۲ تا ۱۴۴
وقت پیشنهادی: ۲۰ دقیقه

هدف‌گذاری قبل از شروع هر درس در دفترچهٔ سؤال

لطفاً قبل از شروع پاسخ‌گویی به سؤال‌های درس **دین و زندگی (۲)**، هدف‌گذاری چند از ۱۰ خود را بنویسید:
از هر ۱۰ سؤال به چند سؤال می‌توانید پاسخ صحیح بدهید؟
عملکرد شما در آزمون قبل چند از ۱۰ بوده است؟
هدف‌گذاری شما برای آزمون امروز چیست؟

چند از ۱۰ آزمون قبل	هدف‌گذاری چند از ۱۰ برای آزمون امروز

دانش‌آموزان **اقلیت‌های مذهبی**، شما می‌توانید سؤال‌های معارف مربوط به خود را از مسئولین حوزه دریافت کنید.

۳۱- امام علی (ع) سرنوشت جامعهٔ اسلامی را این چنین پیش‌بینی کرده بودند: «به زودی پس از من زمانی فرا خواهد رسید که در آن زمان چیزی پوشیده‌تر از ... آشکارتر از ... و رایج‌تر از ... نباشد.»

۱) حق ـ باطل ـ دروغ بر خدا و پیامبرش
۲) حق ـ باطل ـ منکر و گناه
۳) قرآن ـ معروف و خیر ـ دروغ بر خدا و پیامبرش
۴) قرآن ـ معروف و خیر ـ منکر و گناه

۳۲- منشأ سؤال‌های مختلف در زمینه‌های احکام، اخلاق، افکار و نظام کشورداری، کدام عامل بود و فراهم آمدن کتاب‌های بزرگ حدیثی در کنار سیرهٔ پیامبر (ص) و قرآن کریم، از ثمرات کدام اقدام ائمه اطهار (ع) در راستای مرجعیت دینی ایشان است؟

۱) گسترش سرزمین‌های اسلامی ـ حفظ سخنان و سیرهٔ پیامبر (ص)
۲) گسترش سرزمین‌های اسلامی ـ تبیین معارف اسلامی متناسب با نیازهای نو
۳) توسعهٔ تشیع در سطح جهان ـ تبیین معارف اسلامی متناسب با نیازهای نو
۴) توسعهٔ تشیع در سطح جهان ـ حفظ سخنان و سیرهٔ پیامبر (ص)

۳۳- در کلام امیر دل‌ها، امام علی (ع)، چه زمانی نزد مردم کالایی کم بهاتر از قرآن نیست و توانایی وفاداری به عهد با قرآن چگونه برای مسلمانان پدید می‌آید؟

۱) وقتی که بخواهد به درستی خوانده شود ـ تشخیص پیمان شکنان
۲) وقتی که بخواهد به درستی خوانده شود ـ شناسایی فراموش‌کنندگان قرآن
۳) آن گاه که بخواهند به صورت وارونه و به نفع دنیاطلبان معنایش کنند ـ شناسایی فراموش‌کنندگان قرآن
۴) آن گاه که بخواهند به صورت وارونه و به نفع دنیاطلبان معنایش کنند ـ تشخیص پیمان شکنان

۳۴- فلسفهٔ شهرت حدیث سلسلةالذهب به این نام تابع چیست و ثمرهٔ استمساک به آن چه می‌باشد؟

۱) قرار گرفتن ولایت امام ذیل ولایت الهی ـ تجلی توحید در زندگی فردی و اجتماعی
۲) قرار گرفتن ولایت امام ذیل ولایت الهی ـ ایمنی از عذاب الهی
۳) توالی اسامی پیشوایان معصوم ـ تجلی توحید در زندگی فردی و اجتماعی
۴) توالی اسامی پیشوایان معصوم ـ ایمنی از عذاب الهی

۳۵- به زندان انداختن مجاهدان راه حق توسط بنی‌امیه به چه نامی صورت می‌پذیرفت و بهره بردن مشتاقان معارف آسمانی از کتاب الهی، معلول کدام است؟

۱) اسلام و جانشینی پیامبر (ص) ـ تعلیم و تفسیر قرآن کریم
۲) اسلام و جانشینی پیامبر (ص) ـ حفظ سخنان و سیرهٔ پیامبر (ص)
۳) تفسیر غلط از اسلام و تحریف دین ـ تعلیم و تفسیر قرآن کریم
۴) تفسیر غلط از اسلام و تحریف دین ـ حفظ سخنان و سیرهٔ پیامبر (ص)

پیام مشاوره‌ای: برای یادگیری بهتر مطالب مورد سؤال در آزمون، حتماً پاسخ‌های تشریحی سؤالات را تحلیل کنید.

۳۶-از آنجا که ائمهٔ معصومین (ع) ناظر و شاهد بر اعمال شیعیان خود هستند، وظیفهٔ ما در این مورد چیست و امام صادق (ع) عدم التزام به آن را با چه تعبیری بیان می‌دارند؟

۱) توأمان ساختن اسم شیعه با ایمان ـ زشتی برای اهل‌بیت (ع)
۲) جلوگیری از بدبینی دیگران به تشیع ـ زشتی برای اهل‌بیت (ع)
۳) توأمان ساختن اسم شیعه با ایمان ـ گمراهی از راه اهل بیت (ع)
۴) جلوگیری از بدبینی دیگران به تشیع ـ گمراهی از راه اهل بیت (ع)

۳۷-در دورهٔ امام هادی (ع) کدام‌یک از موارد زیر اوج گرفت و این مورد، زمینهٔ کدام امر را محقق می‌ساخت؟

۱) اختناق علیه شیعیان ـ فعالیت مخفیانه و مستقیم اهل بیت (ع) با یاران خود
۲) فعالیت وکلا و نمایندگان ـ فعالیت مخفیانه و مستقیم اهل بیت (ع) با یاران خود
۳) اختناق علیه شیعیان ـ غیبت امام عصر (عج)
۴) فعالیت وکلا و نمایندگان ـ غیبت امام عصر (عج)

۳۸-شیوهٔ رفتار ائمهٔ اطهار (ع) در طول ۲۵۰ سال امامتشان بعد از رحلت رسول خدا (ص) تا امامت امام عصر (عج) و غیبت ایشان چگونه بود و اینکه «امامان با مخفی نگه‌داشتن ارتباط‌هایشان با یاران خود، نمی‌گذاشتند حاکمان بنی‌امیه و بنی‌عباس آنان را شناسایی کنند و به شهادت برسانند»، مرتبط با کدام یک از اصول مبارزهٔ ایشان می‌باشد؟

۱) متناسب با زمان با یکدیگر اختلاف داشتند و اهداف خاص خود را دنبال می‌کردند ـ معرفی خویش به‌عنوان امام برحق
۲) مکمل یکدیگر بودند؛ گویی که یک شخص می‌خواهد برای رسیدن به یک مقصد مسیری را بپیماید ـ معرفی خویش به‌عنوان امام برحق
۳) مکمل یکدیگر بودند؛ گویی که یک شخص می‌خواهد برای رسیدن به یک مقصد مسیری را بپیماید ـ انتخاب شیوهٔ درست مبارزه
۴) متناسب با زمان با یکدیگر اختلاف داشتند و اهداف خاص خود را دنبال می‌کردند ـ انتخاب شیوهٔ درست مبارزه

۳۹-از جمله اقدامات فوری و اصلاحی امام علی (ع) پس از به دست گرفتن حکومت چه بود؟

۱) علی‌رغم محروم ماندن از حق مسلم خود در رهبری جامعه اسلامی برای حفظ نظام نوپای اسلامی سکوت کرد.
۲) دستور جهاد علیه فرماندارانی فاسد از جمله معاویه را صادر کرد.
۳) به سرعت دستور برکناری فرمانداران فاسد و ظالمی همچون معاویه را داد و به برقراری عدالت در جامعه پرداخت.
۴) علی‌رغم برکناری،گوشه‌گیری هم در پیش نگرفت و هر جا کاری مخالف موازین اسلامی می‌دید، انتقاد می‌کرد.

۴۰- رفتار امام‌حسین (ع) با معاویه چگونه بود و معاویه در زمان حیات ایشان چند سال حکومت کرد؟

۱) زیر بار بیعت با او نرفت. ـ هشت سال
۲) از او قول گرفت که برای خود جانشین تعیین نکند. ـ هشت سال
۳) دستور جهاد را علیه وی صادر کرد. ـ ده سال
۴) علیه او جهاد نکرد. ـ ده سال

آزمون گواه (شاهد)

پاسخ دادن به این سؤالات اجباری است و در تراز کل شما تأثیر دارد.

۴۱- «سرکوبی قیام توّابین» و «مشکل شدن رفت و آمد معمولی به خانهٔ امام» از مشخصات دوران امامت کدام امام است؟

۱) امام حسین (ع) ـ امام کاظم (ع)
۲) امام زین‌العابدین (ع) ـ امام کاظم (ع)
۳) امام زین‌العابدین (ع) ـ امام جواد (ع)
۴) امام حسین (ع) ـ امام جواد (ع)

۴۲- این موضوع که ائمهٔ اطهار (ع) با این‌که با حاکمان زمان خود مخالف بودند، اما به دور از انزوا و گوشه‌گیری و با حضور سازنده و فعال، با تکیه بر علم الهی خود دربارهٔ مسائل اظهارنظر می‌کردند، ما را متوجه کدام نقش امامان می‌نماید؟

۱) اقدام برای حفظ سخنان و سیرهٔ پیامبر (ص) در راستای مرجعیت دینی
۲) تبیین معارف اسلامی متناسب با نیازهای نو در راستای مرجعیت دینی
۳) تعلیم و تفسیر قرآن کریم در راستای ولایت ظاهری
۴) انتخاب شیوه‌های درست مبارزه در راستای ولایت ظاهری

۴۳-از میان یاران امام علی (ع)، کدام‌یک، از پیشروان عرفان و معنویت بودند؟

۱) سفیان ثوری ـ سعید بن جبیر ـ اویس قرنی ـ کمیل بن زیاد
۲) رشید هجری ـ میثم تمار ـ اویس قرنی ـ کمیل بن زیاد
۳) عبدالله بن عباس ـ مالک اشتر ـ عمر بن ابی‌بکر ـ ابوحمزهٔ ثمالی
۴) عبدالله بن عباس ـ مالک اشتر ـ سعید بن جبیر ـ ابوحمزهٔ ثمالی

۴۴-با دقت در کلام علوی در می‌یابیم که راهکار نهایی مصونیت از تجدید ابتلا به جاهلیت ... است که آیهٔ شریفهٔ ... مصداقی از آن می‌باشد.

۱) مطالبهٔ راه رستگاری از اهلش ـ «و من ینقلب علی عقبیه فلن یضر الله شیئاً و سیجزی الله الشاکرین»
۲) تقویت معرفت و محبت به امام ـ «و من ینقلب علی عقبیه فلن یضر الله شیئاً و سیجزی الله الشاکرین»
۳) مطالبهٔ راه رستگاری از اهلش ـ «یا ایها الذین آمنوا اطیعوا الله و اطیعوا الرسول و اولی‌الأمر منکم»
۴) تقویت معرفت و محبت به امام ـ «یا ایها الذین آمنوا اطیعوا الله و اطیعوا الرسول و اولی‌الأمر منکم»

۴۵-مهم‌ترین اقدام امام سجاد (ع) چه بود و این فعالیت کدام ثمره را به‌همراه داشت؟

۱) تجدید حیات نهضت شیعیان ـ تربیت هزاران شاگرد در سایهٔ مبارزات علنی علیه بنی‌امیه در جامعه
۲) تجدید حیات نهضت شیعیان ـ حضور فعال تشیع به‌عنوان یک جریان بزرگ فکری و سیاسی در جامعه
۳) پایه‌گذاری یک مدرسهٔ علمی بزرگ ـ تربیت هزاران شاگرد در سایهٔ مبارزات علنی علیه بنی‌امیه در جامعه
۴) پایه‌گذاری یک مدرسهٔ علمی بزرگ ـ حضور فعال تشیع به‌عنوان یک جریان بزرگ فکری و سیاسی در جامعه

۴۶- مجاهدات امامان معصوم (ع) در راستای ولایت ظاهری بر مبنای کدام فروع دین، پایه‌گذاری شده بود؟

۱) تقیه و جهاد
۲) امر به معروف و نهی از منکر
۳) صبر و بصیرت
۴) آگاهی‌بخشی و شیوهٔ درست مبارزه

۴۷- شیوهٔ مبارزهٔ امام محمدباقر (ع) و امام کاظم (ع) به‌ترتیب چگونه بود؟

۱) جهاد علمی ـ زمینه‌سازی برای معرفی اسلام اصیل
۲) تأیید قیام زیدبن‌علی ـ زمینه‌سازی برای معرفی اسلام اصیل
۳) جهاد علمی ـ تربیت شیعیان در دورهٔ اختناق شدید
۴) تأیید قیام زیدبن‌علی ـ تربیت شیعیان در دورهٔ اختناق شدید

۴۸- «تربیت انسان‌های دارای بینش عمیق و فداکار»، مربوط به اقدامات کدام‌یک از امامان بود و علت علنی‌تر شدن مبارزهٔ امام صادق (ع) چه بود؟

۱) امام صادق (ع) ـ اقدامات شایستهٔ امام باقر (ع)
۲) امام سجاد (ع) ـ اقدامات شایستهٔ امام باقر (ع)
۳) امام صادق (ع) ـ اوج‌گیری ناخشنودی نسبت به دستگاه بنی‌عباس
۴) امام سجاد (ع) ـ اوج‌گیری ناخشنودی نسبت به دستگاه بنی‌امیه

۴۹- «نشان دادن حقیقت اسلام برای طالبان آن توسط ائمه (ع)» و «مقابله با حاکمان غاصب» به‌ترتیب با کدام‌یک از مسئولیت‌ها و اقدامات ائمهٔ اطهار (ع) ارتباط دارد؟

۱) مجاهده در راستای ولایت ظاهری ـ مرجعیت دینی
۲) مرجعیت دینی ـ ولایت معنوی
۳) مجاهده در راستای ولایت ظاهری ـ ولایت معنوی
۴) مرجعیت دینی ـ مجاهده در راستای ولایت ظاهری

۵۰- به‌ترتیب کدام زیارت، یک درس امام‌شناسی است و کدام زیارت توسط امام هادی (ع) بیان شده است؟

۱) عاشورا ـ جامعهٔ کبیره
۲) جامعهٔ کبیره ـ عاشورا
۳) جامعهٔ کبیره ـ جامعهٔ کبیره
۴) عاشورا ـ عاشورا

زبان انگلیسی [۲]

A Healthy Lifestyle
(Vocabulary Development, …, Pronunciation)
صفحه‌ی (۶ تا ۷)
وقت پیشنهادی: ۲۰ دقیقه

هدف‌گذاری قبل از شروع هر درس در دفترچهٔ سؤال

لطفاً قبل از شروع پاسخ‌گویی به سؤال‌های درس **زبان انگلیسی (۲)**، هدف‌گذاری چند از ۱۰ خود را بنویسید:
از هر ۱۰ سؤال به چند سؤال می‌توانید پاسخ صحیح بدهید؟
عملکرد شما در آزمون قبل چند از ۱۰ بوده است؟
هدف‌گذاری شما برای آزمون امروز چیست؟

چند از ۱۰ آزمون قبل	هدف‌گذاری چند از ۱۰ برای آزمون امروز

PART A: Grammar and Vocabulary
Directions: Choose the word or phrase (1), (2), (3), or (4) that best completes each sentence. Then mark the answer on your answer sheet.

51- My favorite hobby is to read the … section of the newspaper. It gives you good ideas about the clothes, furniture and entertainments.
1) lifestyle 2) anniversary 3) nationality 4) background

52- A: "Where …… that nice T-shirt?"
B: "In that new clothes shop on Parkville Street."
1) have you bought 2) do you buy 3) you have bought 4) you bought

53- According to some cultural beliefs, older members of the family should always have the chance to … actively in their family's decision-making.
1) take out 2) take off 3) take care 4) take part

54- The police have … him for two weeks … he escaped from the prison.
1) looked for / since 2) looked up / for
3) looked up / since 4) looked for / for

55- After my little brother was born, my parents told me that I would have to look … him.
1) up 2) for 3) after 4) at

PART B: Cloze Test
Directions: Read the following passage and decide which choice (1), (2), (3), or (4) best fits each space. Then mark the correct choice on your answer sheet.

If you want to live longer, you should quit your bad habits. ...(56)… is one of the very bad habits that can be really dangerous to your health. Another bad habit is eating junk food, and it can increase the …(57)… of heart diseases such as heart attacks. Another bad eating habit is having lots of food without doing any …(58)… activities all day. Emotional health is another part of our health that can help us live longer. We should be in kind …(59)… with our friends and relatives so that we can be happy and avoid sadness. …(60)… research has shown that both physical and mental health work together and we need to take care of both of them.

56- 1) Smoke 2) To smoking 3) To smoke 4) If smoke
57- 1) risk 2) balance 3) addiction 4) stress
58- 1) key 2) general 3) physical 4) incorrect
59- 1) midday 2) creation 3) relationship 4) translator
60- 1) Recent 2) Slow 3) Unfortunate 4) Famous

PART C: Reading Comprehension
Directions: Read the following passages and answer the questions by choosing the best choice (1), (2), (3), or (4). Then mark the correct choice on your answer sheet.

Passage 1

A healthy diet is a diet that helps to maintain or enhance overall health. A healthy diet provides the body with necessary nutrition: fluid, macronutrients, micronutrients, and calories.

For people who are healthy, a healthy diet is not complicated and contains mostly fruits, vegetables, and whole grains, and includes little to no processed food and sweetened beverages. The requirements for a healthy diet can be met from a variety of plant-based and animal-based foods, although a non-animal source of vitamin B12 is needed for those following a vegan diet. Various nutrition guides are published by medical and governmental institutions to educate individuals on what they should be eating to be healthy. In my view, going on a healthy diet is necessary for every men and women.

A healthy lifestyle includes getting exercise every day along with eating a healthy diet. A healthy lifestyle may lower disease risks, such as obesity, heart disease, type 2 diabetes, hypertension and cancer. There are specialized healthy diets, called medical nutrition therapy, for people with various diseases or conditions. There are also pre-scientific ideas about such specialized diets, as in dietary therapy in traditional Chinese medicine.

61- The passage supports the fact that a healthy lifestyle may decrease the risk of … .

1) type 1 diabetes 2) the flu 3) asthma 4) cancer

62- The passage provides enough information to answer which of the following questions?

1) Why do medical and governmental institutions publish nutrition guides?
2) Which type of diet is better for elderly people?
3) What is the difference between vegan diet and balanced diet?
4) How many types of healthy diet are there for people with various diseases?

63- Which of the following best describes the author's view toward healthy diet?

1) Excited 2) Agreeable 3) Indifferent 4) Anxious

64- We can understand from the passage that … .

1) only sick and elderly people should have healthy diet
2) for people who are healthy, a healthy diet is not complex
3) governments don't pay much attention to healthy diet
4) a healthy lifestyle includes only eating a healthy diet

65- The underlined word "enhance" is closest in meaning to … .

1) improve 2) educate 3) converse 4) express

Passage 2

On 22 June 1429 A.D. Jamshid Kashani (Ghiyath al-Din), the famous Iranian scientist, died in the city of Samarkand, now in Uzbekistan. He traveled to that city to start teaching and continue his discoveries in space in the observatory there. For creating a chart for stars and providing an essential basis for completing the science of mathematics, he is known as one of the great men of the history of science. He found the exact value of π. It is true that this value was used by the Chinese many centuries before, but he considered that a small error in that value results in a large error when calculating the size of enormous circles like the universe. In France, still, one of his math theories is being taught. His work also finds solutions to many complicated problems from physics. He has left behind a large number of compilations about astronomy and many devices he designed for finding planetary positions.

Jamshid Kashani was born in city of Kashan in 1380 A.D. He measured the distance of many stars from the earth and the sun. He narrated his life at Samarkand during the time a famous observatory was being built there in two letters to his father in Kashan. The letters contained interesting information about the observatory building and the devices there. He was still working on his book when he died. Some people believe that he was killed by the ruler of that city, while others suppose he died a natural death.

66- The passage is mainly about Ghiyath al-Din Jamshid's … .

1) early life in the beautiful city of Kashan 2) interesting findings in math
3) total dedication to human knowledge 4) letters of appreciation to his father

67- According to the passage, Jamshid Kashani was famous for all of the following EXCEPT … .

1) measuring the distance of heavenly bodies from the earth
2) designing many devices for finding planetary positions
3) teaching one of his own math theories in France
4) solving many complex problems from physics

68- Which of the following can be concluded about the Chinese from the passage?

1) They were actually the first people to find the exact size of the universe.
2) They developed a way to calculate the correct value of π.
3) They figured out a small error in calculating the size of huge circles.
4) They were probably the first people to work out the rough value of π.

69- Which of the following best describes the author's view towards the reason for Jamshid's sudden death?

1) confidence 2) imagination 3) uncertainty 4) surprise

70- The underlined word "essential" is closest in meaning to … .

1) necessary 2) unimportant 3) difficult 4) irregular

ریاضی و آمار (۲)

تابع

(توابع پلکانی و قدرمطلق)

فصل (۲) درس (۲) تا پایان تابع جزء صحیح

صفحه‌ی ۳۴ تا ۳۹

وقت پیشنهادی: ۲۰ دقیقه

هدف‌گذاری قبل از شروع هر درس در دفترچهٔ سؤال

لطفاً قبل از شروع پاسخ‌گویی به سؤال‌های درس **ریاضی و آمار (۲)**، هدف‌گذاری چند از ۱۰ خود را بنویسید:
از هر ۱۰ سؤال به چند سؤال می‌توانید پاسخ صحیح بدهید؟
عملکرد شما در آزمون قبل چند از ۱۰ بوده است؟
هدف‌گذاری شما برای آزمون امروز چیست؟

چند از ۱۰ آزمون قبل	هدف‌گذاری چند از ۱۰ برای آزمون امروز

۷۱- مقدار $\text{sign}(\sqrt{۳}-۲)$ کدام است؟

۱) صفر
۲) ۱
۳) -۱
۴) $۲-\sqrt{۳}$

۷۲- حاصل کدام گزینه صحیح است؟

۱) $[-۱/۱]=-۱$
۲) $[\pi]=۳/۱$
۳) $[-\sqrt{۲}]=-۲$
۴) $[\sqrt{۳}]=۳$

۷۳- تابع $f(x)=[x]$ را برای $-۳\le x\le ۳$ رسم کرده‌ایم. برد تابع شامل چند عضو است؟ ([]، نماد جزء صحیح است)

۱) ۶
۲) ۷
۳) ۵
۴) ۸

۷۴- اگر $f(x)=[۳x]+[-x]$ باشد، مقدار $f(\frac{۱}{۴})$ کدام است؟ ([]، نماد جزء صحیح است)

۱) صفر
۲) ۱
۳) -۱
۴) $۰/۵$

۷۵-

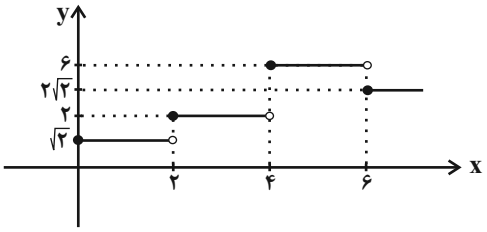

در تابع پلکانی زیر، حاصل $\frac{f(۲\sqrt{۵})\times f(۶)}{f(\sqrt{۶})}$ کدام است؟

۱) $\sqrt{۲}$
۲) $۳\sqrt{۲}$
۳) $۵\sqrt{۲}$
۴) $۶\sqrt{۲}$

محل انجام محاسبات

۷۶-

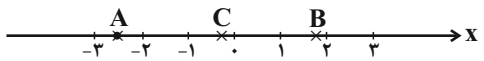

با توجه به اعداد مشخص شده روی محور، حاصل عبارت $\frac{۲[A]-۳[C]}{۴\sqrt{[B]}}$ کدام است؟ ([]، نماد جزء صحیح است)

۱) $-\frac{۳}{۴}$ ۲) $\frac{۳}{۴}$

۳) $-\frac{۱}{۴}$ ۴) $\frac{۱}{۴}$

۷۷-

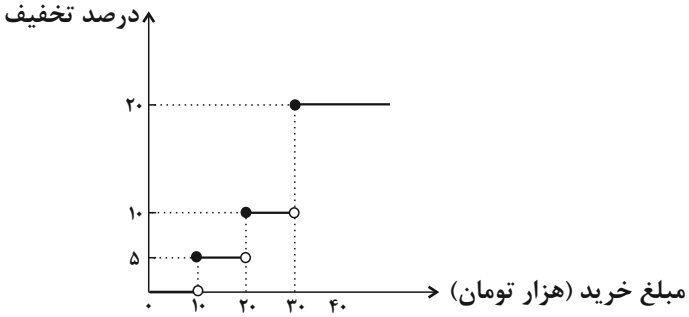

یک فروشگاه برای خریدهای مشتریان، طبق تابع پلکانی زیر برحسب مازاد مبلغ خرید یک تخفیف معینی می‌دهد. اگر از این فروشگاه ۵۰ هزار تومان خرید کنیم، چقدر تخفیف شامل حال ما خواهد شد؟

۱) ۴۰۰۰ تومان

۲) ۵۵۰۰ تومان

۳) ۴۵۰۰ تومان

۴) ۶۰۰۰ تومان

۷۸- اگر $f(x)=\begin{cases} -[x] & , \quad x<-۱ \\ ۳ & , \quad -۱\le x\le ۲ \\ sign(x) & , \quad x>۲ \end{cases}$ باشد، حاصل $f(-\frac{۳}{۲})+f(\sqrt{۲}+۱)$ کدام است؟ ([]، نماد جزء صحیح است)

۱) صفر ۲) ۳ ۳) ۱ ۴) ۱−

۷۹- حاصل عبارت $[\sqrt{۱}]+۲[\sqrt{۲}]+۳[\sqrt{۳}]+۴[\sqrt{۴}]+۵[\sqrt{۵}]$ کدام است؟ ([]، نماد جزء صحیح است)

۱) ۲۰ ۲) ۲۴ ۳) ۲۲ ۴) ۲۶

۸۰- یک شرکت، مطابق با جدول زیر، در هر ماه درصدی از درآمد کارکنان را برای انجام امور شرکت کسر می‌کند. (هر کارمندی که بتواند درآمد بیشتری کسب کند، درصد کمتری را به شرکت پرداخت می‌کند زیرا سودآوری بیشتری داشته است.) اگر فردی بتواند در یک ماه ۵ میلیون درآمد کسب کند، چند درصد از درآمدش را باید به شرکت پرداخت کند؟

درآمد (میلیون تومان)	درصد شرکت
درآمد تا یک میلیون	۲۰
مازاد بر یک میلیون تا ۳ میلیون	۱۵
مازاد بر ۳ میلیون	۱۰

۱) ۱۵

۲) ۱۶

۳) ۱۴

۴) ۱۲

آزمون گواه (شاهد)

پاسخ دادن به این سؤالات اجباری است و در تراز کل شما تأثیر دارد.

۸۱- جدول مالیاتی یک شرکت به‌صورت زیر است. مبلغ مالیات کارمندی با دریافتی ۴,۰۰۰,۰۰۰ تومان، چند تومان است؟

پله‌های دریافتی‌های ماهانه (میلیون تومان)	میزان مالیات بر دریافتی
دریافتی تا ۱/۳	معاف از مالیات
مازاد بر ۱/۳ تا ۲/۵	٪۱۰
مازاد بر ۲/۵ تا ۴/۵	٪۱۵
مازاد بر ۴/۵	٪۲۵

۱) ۳۴۵۰۰۰ ۲) ۲۷۵۰۰۰ ۳) ۲۲۵۰۰۰ ۴) ۱۲۰۰۰۰

۸۲- اگر $f(x)=\text{sign}(x)$ باشد، مقدار $\dfrac{f(-0/9)+2f(1/1)}{f(0)-3f(9850)}$ کدام است؟

۱) $\frac{1}{3}$ ۲) $-\frac{1}{3}$ ۳) $\frac{1}{2}$ ۴) $-\frac{1}{2}$

۸۳- مساحت زیر منحنی تابع $y=\text{sign}(x)$ (بین نمودار و محور xها) به‌ازای $\{x\in R \mid 1\le x\le 7\}$ کدام است؟

۱) ۷ ۲) ۶ ۳) صفر ۴) ۳

۸۴- در یک ساعت دیواری، پرنده‌ای رأس هر ساعت از ساعت بیرون می‌آید. کدام گزینه نمودار آن را نشان می‌دهد؟

۱) 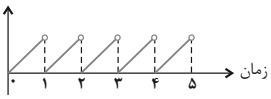

۲) 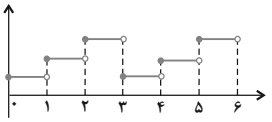

۳) 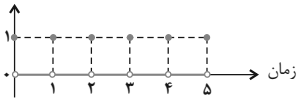

۴) 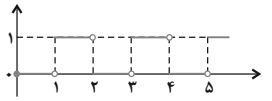

۸۵- یک شرکت حمل و نقل برای حمل بار بین دو شهر بابت ۳۰ کیلوگرم بار یا کم‌تر، قیمت ۱۰۰۰۰ تومان و بابت هر اضافه بار تا کم‌تر از ده کیلوگرم مبلغ ۵۰۰۰ تومان اضافه دریافت می‌کند. این شرکت برای بارهای بین ۵۰ تا ۵۹ کیلوگرم چه مبلغی دریافت می‌کند؟

۱) ۲۵۰۰۰ تومان ۲) ۳۰۰۰۰ تومان ۳) ۲۰۰۰۰ تومان ۴) ۳۵۰۰۰ تومان

۸۶- حاصل $\dfrac{3\times[1-\pi]-[2\pi]}{[-0/07]+[2/05]}$ کدام است؟

۱) -6 ۲) -12 ۳) -15 ۴) -8

۸۷- اگر $f(x)=[x]+[-x]$، کدام گزینه نادرست است؟

۱) $f(0/1)=-1$ ۲) $f(-1/2)=-2$ ۳) $f(-2)=0$ ۴) $f(1)=0$

۸۸- اگر $f(x)=\begin{cases}2x^2 & , \ [x] \text{ زوج} \\ \dfrac{x^2}{2} & , \ [x] \text{ فرد}\end{cases}$ باشد، مقدار عددی $f(-\frac{\sqrt{2}}{2})+f(-2\sqrt{2})$ کدام است؟ ([ ]، نماد جزء صحیح است.)

۱) ۱۷ ۲) $\frac{17}{4}$ ۳) ۵ ۴) $\frac{65}{4}$

۸۹- اگر $-\frac{8}{3}\le x<-\frac{7}{3}$، آنگاه حاصل $[3x+1]$ کدام است؟ ([ ]، علامت جزء صحیح است.)

۱) -8 ۲) -6 ۳) -4 ۴) -7

۹۰- اگر $-1<x<0$ باشد، حاصل عبارت $A=[x^4]+[x^3]+[x^2]+[x]$ کدام است؟

۱) صفر ۲) -1 ۳) -2 ۴) -3

علوم و فنون ادبی [۲]

تاریخ‌ادبیات فارسی در قرن‌های دهم و یازدهم، پایه‌های آوایی همسان (۲)

درس (۷) و (۸)

صفحه‌ی ۵۸ تا ۷۰

وقت پیشنهادی: ۱۵ دقیقه

هدف‌گذاری قبل از شروع هر درس در دفترچهٔ سؤال

لطفاً قبل از شروع پاسخ‌گویی به سؤال‌های درس **علوم و فنون ادبی (۲)**، هدف‌گذاری چند از ۱۰ خود را بنویسید:
از هر ۱۰ سؤال به چند سؤال می‌توانید پاسخ صحیح بدهید؟
عملکرد شما در آزمون قبل چند از ۱۰ بوده است؟
هدف‌گذاری شما برای آزمون امروز چیست؟

چند از ۱۰ آزمون قبل	هدف‌گذاری چند از ۱۰ برای آزمون امروز

۹۱- نشانه‌های هجایی « U– –U– –U– –U– » با وزن کدام بیت همخوانی دارد؟

۱) ز ریحان و گل‌ها که روید ز دل‌ها / سراسر همه دشت و صحرا چه می‌شد

۲) بدین‌سان مهتری یابد هر آن‌کس / که بهر حق گذارد مهتری را

۳) روح زیتونی است عاشق نار را / نار می‌جوید چو عاشق یار را

۴) یکی برگشا پرّ با فرّ خویش / که هم صاف و هم قاف و عنقا تویی

۹۲- کدام گزینه دربارهٔ ادبیات در قرن یازدهم نادرست است؟

۱) سروده‌های شاعران این عصر همراه با مضامین پند و اندرز، توصیف و بیان امور طبیعی و تبدیل موضوعات کهن به نو بود.

۲) بها ندادن دربار ایران به شعر ستایشی موجب شد بسیاری از شاعران فقط برای حفظ اندیشه‌های خود به هند مهاجرت کنند.

۳) رفاه اقتصادی و آبادانی شهرها در این عصر، موجب پرداختن مردم به امور فرهنگی از جمله ادبیات شد.

۴) با آشنایی ایرانیان با اروپا، مراکزی مانند قهوه‌خانه دایر شد و شاعران در آن جا به مناظره و مشاعره و نقد آثار یکدیگر می‌پرداختند.

۹۳- در قرن دهم دو جریان شعری بیشتر رونق داشت: یکی شعر لطیف و فصیحی بود که به‌طور طبیعی و به شیوهٔ کسانی مثل ... و ... در جریان بود و ... از نمایندگان آن است. دیگری مکتب وقوع که نتیجهٔ چاره‌اندیشی شاعران برای تغییر سبک و رهایی از ... بود.

۱) جامی و مولوی ـ بابافغانی شیرازی ـ مضمون‌های پیچیده
۲) جامی و مولوی ـ وحشی بافقی ـ گرفتاری تقلید
۳) سعدی و حافظ ـ وحشی بافقی ـ مضمون‌های پیچیده
۴) سعدی و حافظ ـ بابافغانی شیرازی ـ گرفتاری تقلید

۹۴- با توجه به مصراع زیر، چند مصراع می‌تواند جایگزین مناسبی از نظر وزنی برای مصراع دوم باشد؟

هنگام تیرانداختن گر بر من آرد تاختن / ...

الف) جوری که آن تب می‌کند بی‌اختیاری می‌برد

ب) تو گویی که صد فتنه بیدار شد

پ) فغان از این غراب بین و وای او

ت) چه کرده‌ام به جای تو که نیستم سزای تو

ث) باشد دعایش کار من سودای او بازار من

۱) سه
۲) چهار
۳) یک
۴) دو

۹۵- در کدام یک از ابیات زیر به‌ترتیب به نام شاعری که «در سرودن شعر مذهبی مشهور است» و نام شاعری که «واقع‌گرایی شاخصهٔ اصلی شعرش است» اشاره شده است؟

۱) دریـن ره محتشم گـر نقد قلبی رفتـه از دسـتم / زر نـوسکـه کـامل عـیاری کـردهام پیدا
نصیحت این همه در پرده، با آن طور خودرایی / مگر وحشی نمی‌داند، زبان رمز و ایما را

۲) ور از تنهایی سلمان و حال او خبر پرسد / بگو بی‌جان و بی‌جانان چه باشد حال تنها را
با اشک فـرو ریـخـت ستـم‌هـای تـو وحـشـی / پـاشـید نمک، جـان خـراشیـدهٔ ما را

۳) صد چو وحشی بستهٔ زنجیر عشقت شد ز نو / بعد از این گنجایـش ما نـیـست زندان تـو را
خواجو نسزد مدح و ثنا هیچ ملک را / الّا ملک‌العرش تبارک و تعالی

۴) چون غرقه شد عراقی یابد حیات باقی / اسرار غیب بیند در عالم شهادت
خاموش محـتـشـم که از این نظم گریه‌خـیـز / روی زمیـن به اشک جگـرگون کباب شد

پیام مشاوره‌ای: با توجه به وقت‌گیر بودن سؤالات عروض، این سؤالات را پس از سایر سؤالات،پاسخ دهید.

۹۶- کدام گزینه دربارهٔ پرکارترین شاعر سبک هندی نیست؟

۱) وی با به کاربردن مضمون‌های ابداعی فراوان، خلاق‌المعانی ثانی لقب گرفت.

۲) در غزل‌سرایی مشهور است.

۳) برخی از تک‌بیت‌های غزلش شاهکارهایی از ذوق و اندیشه‌اند.

۴) وی را خداوندگار مضامین تازهٔ شعری دانسته‌اند.

۹۷- در کدام گزینه نام شاعری آمده است که شعرش ویژگی‌های زیر را داراست؟

«مضمون‌های پیچیده و استعاره‌های رنگین، خیال‌انگیز و سرشار از ابهام و تخیل‌های رمزآمیز شاعرانه»

۱) پادشها سرورا گر ز طواف درت/ از دگران باز ماند محتشم ناتوان

۲) بیدل این نقد به تاراج غمِ نسیه مده/ کار امروز کن امروز، ز فردا، فردا

۳) از فضولی‌های خود صائب خجالت می‌کشم/ من که باشم تا کنم تلقین که رحمت کن مرا؟

۴) هر چه صد روز آن کلیم خوش‌خطاب/ ساختی در یک‌دم او کردی خراب

۹۸- بیت کدام گزینه با بیت زیر هم‌وزن است؟

«لطف خدا بیشتر از جرم ماست / نکتهٔ سربسته چه دانی خموش»

۱) به بازار او نقد دل چون فرستم / که قلب است و کس رایگان برنگیرد

۲) عاقلان مجنونِ آن زلف چو لیلی / خسروان فرهادِ آن یاقوت شیرین

۳) ای ز چشمت رفته خواب از چشم خواب / و آب رویت برده آب از روی آب

۴) خانهٔ دل عشق به تاراج داد / عقل از این واقعه بگریخته است

۹۹- کدام بیت وزن متفاوت دارد؟

۱) نکوهش مکن چرخ نیلوفری را / برون کن ز سر بادِ خیره‌سری را

۲) مرنجان دلم را که این مرغ وحشی / ز بامی که برخاست مشکل نشیند

۳) هزاران در از خلق بر خود ببندی / گرت باز باشد دری آسمانی

۴) تو معذور داری به انعام خویش / اگر زلّتی آمد از کردِ من

۱۰۰-در متن زیر چند اشتباه دربارهٔ تاریخ ادبیات قرن دهم وجود دارد؟

«شاعران این دوره تشخیص داده بودند که سبک عراقی از واقعیت دور شده و کاملاً جنبهٔ ذهنی و تخیلی یافته است و با ادامهٔ پایبندی به سنن ادبی نابود می‌شود. پس باید به سوی حقیقت‌گویی و واقع‌گویی بازگشت. شاعران برای این کار نیازمند پرداختن به مسائل اجتماعی و انتقادهای سیاسی بودند و قالب غزل با توجه به نقش و سابقهٔ کاربردش، قالب مناسبی برای این کار بود. هم‌زمان با رشد ادبیات در هند، شیراز نیز از دیدگاه ادبی توسعه یافت.»

۱) یک ۲) دو ۳) سه ۴) چهار

تاریخ [۲]

ایران از ورود اسلام تا پایان صفویه
(ظهور و گسترش تمدن ایرانی ـ اسلامی، ایران در دوران غزنوی، سلجوقی و خوارزمشاهی)
درس (۹) و (۱۰)
صفحه‌ی ۸۹ تا ۱۱۳
وقت پیشنهادی: ۱۰ دقیقه

هدف‌گذاری قبل از شروع هر درس در دفترچهٔ سؤال

لطفاً قبل از شروع پاسخ‌گویی به سؤال‌های درس **تاریخ (۲)**، هدف‌گذاری چند از ۱۰ خود را بنویسید:
از هر ۱۰ سؤال به چند سؤال می‌توانید پاسخ صحیح بدهید؟
عملکرد شما در آزمون قبل چند از ۱۰ بوده است؟
هدف‌گذاری شما برای آزمون امروز چیست؟

چند از ۱۰ آزمون قبل	هدف‌گذاری چند از ۱۰ برای آزمون امروز

۱۰۱- کدام سلسله‌ها، ریشه در خاندان‌های کهن دهقانی منطقهٔ خراسان و ماوراءالنهر داشتند؟

۱) آل‌بویه و سامانیان ۲) آل‌بویه و طاهریان
۳) سامانیان و طاهریان ۴) زیاریان و آل‌بویه

۱۰۲- کدام گزینه پاسخ صحیح سؤال‌های زیر می‌باشد؟

الف) کدام اقدام یعقوب لیث، خشم خلیفه را برانگیخت؟

ب) کدام‌یک از افراد زیر به‌دست غلامان شورشی خود کشته شد و کدام‌یک در اسارت خلیفه در بغداد به‌طور ناجوانمردانه به قتل رسید؟

۱) الف) لشکرکشی به بلخ ب) مرداویج، حسن بن زید
۲) الف) درگیری با امیر اسماعیل سامانی ب) عمرولیث، حسن بن زید
۳) الف) حمله به نیشابور و از میان برداشتن حکومت طاهریان ب) مرداویج، عمرولیث
۴) الف) همکاری با خوارج و کفار مرزهای شرقی ب) حسن بن زید، مرداویج

۱۰۳- صحیح یا غلط بودن عبارت‌های زیر در کدام گزینه به‌ترتیب آمده است؟

الف) در عصر ساسانیان زبان و ادب فارسی اوج گرفت.

ب) در پی روی کار آمدن سلسله‌های ایرانی در سده‌های دوم تا چهارم هجری، فعالیت‌های علمی و فکری ایرانیان دو چندان شد.

پ) مهم‌ترین پیامد سیاسی ظهور حکومت‌های ایرانی، کاهش و زوال تدریجی سلطهٔ سیاسی ـ نظامی خلفای عباسی بر ایران بود.

ت) با ورود اسلام به ایران، زبان عربی، زبان حکومت و دین شد.

۱) غ ـ ص ـ ص ـ غ ۲) ص ـ ص ـ غ ـ ص ۳) ص ـ غ ـ غ ـ ص ۴) غ ـ غ ـ ص ـ ص

۱۰۴- کدام گزینه به‌ترتیب (حروف الفبا) جدول زیر را کامل می‌کند؟

۱ـ پایه‌گذار فلسفهٔ مشایی	**(الف) ...**
۲ـ (ب) ...	**شیخ توسی**
۳ـ (ج) ...	**دانشنامهٔ علایی**
۴ـ یکی از بزرگترین دایرةالمعارف‌های علمی	**(د) ...**

۱) فارابی ـ تفسیر تبیان ـ ابوعلی سینا ـ شفا
۲) ابوعلی سینا ـ تفسیر تبیان ـ فارابی ـ قانون
۳) فارابی ـ الکافی ـ ابوعلی سینا ـ قانون
۴) ابوعلی سینا ـ الکافی ـ فارابی ـ شفا

۱۰۵- کدام گزینه به‌ترتیب پاسخ سؤال‌های زیر است؟

الف) هدف و انگیزهٔ محمود غزنوی از حمله به هند چه بود؟

ب) نبرد سرنوشت‌ساز بین سلجوقیان به فرماندهی طغرل و غزنویان به فرماندهی مسعود ... نام داشت که نتیجهٔ آن ... بود.

ج) از اواخر قرن چهارم تا زمان حملهٔ مغول چه سلسله‌هایی بر ایران حکومت می‌کردند؟

۱) الف) جهاد در راه خدا ب) ملازگرد، به سر رسیدن تسلط غزنویان بر خراسان ج) سامانیان، غزنویان، سلجوقیان
۲) الف) غارت معابد و پرستشگاه‌های آن سرزمین ب) دندانقان، انقراض حکومت غزنویان ج) علویان، طاهریان، صفاریان
۳) الف) دستیابی به ثروت هند ب) دندانقان، به سر رسیدن تسلط غزنویان بر خراسان ج) غزنویان، سلجوقیان، خوارزمشاهیان
۴) الف) کسب حمایت خلیفهٔ عباسی ب) ملازگرد، انقراض حکومت غزنویان ج) طاهریان، صفاریان، سامانیان

پیام مشاوره‌ای: درس ۱۰ و دوران زمامداری سلسله‌های غزنویان، سلجوقیان و خوارزمشاهیان و فراز و فرودهای سیاسی، اجتماعی و فرهنگی ایران در این دوران از نکات مهم و سؤال‌خیز این مبحث است.

۱۰۶-آخرین سلطان سلجوقی ... بود که با پیروزی ... بر او حکومت سلجوقیان از بین رفت.

۱) سنجر ـ تکش ۲) طغرل سوم ـ تکش ۳) سنجر ـ آتسز ۴) طغرل سوم ـ آتسز

۱۰۷- پاسخ پرسش‌های زیر در کدام گزینه به‌ترتیب آمده است؟

الف) سلجوقیان در زمان چه کسی در نبرد ملازگرد، سپاهیان امپراتوری روم شرقی را شکست دادند؟

ب) در دورهٔ سلجوقی به چه دلیلی طبقهٔ بازرگانان شهری بیش از پیش اهمیت یافت؟

پ) در عصر حکومت‌های غزنوی، سلجوقی و خوارمشاهی مهم‌ترین و اصلی‌ترین فعالیت اقتصادی مردم ایران چه بود؟

۱) سلطان ملکشاه ـ وجود مشاغل و حرفه‌های گوناگون در شهرها ـ کشاورزی

۲) آلب‌ارسلان ـ رشد شهرنشینی و توسعهٔ مناسبات شهری ـ کشاورزی

۳) سلطان ملکشاه ـ رشد شهرنشینی و توسعهٔ مناسبات شهری ـ دامپروری

۴) آلب‌ارسلان ـ وجود مشاغل و حرفه‌های گوناگون در شهرها ـ دامپروری

۱۰۸-کدام گزینه دربارهٔ نظام اداری دوران غزنوی، سلجوقی و خوارزمشاهی درست است؟

۱) در نظام اداری غزنوی تلاش شد که با تقویت حکومت مرکزی از طریق تقویت و توسعهٔ نظام اداری مبتنی بر میراث اداری کهن ایرانی ثبات و استمرار ایجاد گردد.

۲) در نظام اداری دورهٔ خوارزمشاهی، قدرت و نقش وزیر نسبت به دورهٔ سلجوقی به شدت کاهش یافت و حتی در مواردی منصب وزیر حذف شد.

۳) فرمانروایان غزنوی از آغاز حکومت با به کارگیری دیوان‌سالارانی همچون عمیدالملک کندری، نظام اداری را کامل‌تر و گسترده‌تر کردند.

۴) فرمانروایان سلجوقی به خوبی دریافته بودند که برای ادارهٔ قلمرو رو به توسعهٔ خود به تشکیلات دیوانی و دیوان‌سالاران ایرانی تبار نیاز دارند.

۱۰۹-کدام گزینه پاسخ صحیح سؤال‌های زیر است؟

الف) کدام دانشمند برجستهٔ تمدن ایرانی ـ اسلامی، ابزارها و روش‌هایی برای تعیین طول و عرض جغرافیایی و اندازه‌گیری فاصلهٔ میان شهرها ابداع کرد؟

ب) کدام بندر در فاصلهٔ سده‌های سوم تا پنجم هجری، به یکی از مراکز مهم مبادلات اقتصادی منطقه‌ای و جهانی آن روزگار تبدیل شد؟

۱) محمد زکریای رازی ـ ناوبند ۲) ابوریحان بیرونی ـ سیراف

۳) ابوریحان بیرونی ـ اُبُله ۴) محمد زکریای رازی ـ سیراف

۱۱۰-عمده‌ترین شکل مالکیت زمین که از دوران باستان در ایران رواج داشت، کدام مالکیت بود و آخرین مدارس نظامیه تا چه زمانی فعال بود؟

۱) مالکیت دیوانی ـ تا حملهٔ مغول در سال ۶۶۵ ق به نیشابور ۲) مالکیت وقفی ـ تا حملهٔ هلاکو در سال ۶۶۵ ق به بغداد

۳) مالکیت دولتی ـ تا حملهٔ هلاکو در سال ۶۵۶ ق به بغداد ۴) مالکیت خصوصی ـ تا حملهٔ مغول در سال ۶۵۶ ق به نیشابور

جغرافیا [۲]

نواحی انسانی

(نواحی اقتصادی «کشاورزی و صنعتی»، نواحی اقتصادی «تجارت و اقتصاد جهانی» تا ابتدای نابرابری اقتصادی، نابرابری فضایی)

کل درس (۷) و درس (۸) تا ابتدای نابرابری اقتصادی، نابرابری فضایی

صفحه‌ی ۸۳ تا ۱۰۴

وقت پیشنهادی: ۱۰ دقیقه

هدف‌گذاری قبل از شروع هر درس در دفترچهٔ سؤال

لطفاً قبل از شروع پاسخ‌گویی به سؤال‌های درس **جغرافیا (۲)**، هدف‌گذاری چند از ۱۰ خود را بنویسید:

از هر ۱۰ سؤال به چند سؤال می‌توانید پاسخ صحیح بدهید؟

عملکرد شما در آزمون قبل چند از ۱۰ بوده است؟

هدف‌گذاری شما برای آزمون امروز چیست؟

چند از ۱۰ آزمون قبل	هدف‌گذاری چند از ۱۰ برای آزمون امروز

۱۱۱- کدام یک از ویژگی‌های زیر مربوط به کشورهایی است که اقتصاد آن‌ها مبتنی بر تولید و صدور مواد اولیه و خام و منابع انرژی و معدنی است؟

الف) در این کشورها حمایت از بخش‌های تولیدی داخلی زیاد است.

ب) اقتصاد آن‌ها در برابر نوسانات قیمت در بازارهای جهانی آسیب‌پذیری کمتری دارد.

پ) کاهش قیمت خرید محصولات آن‌ها شوک‌های عظیمی به اقتصادشان وارد می‌کند.

ت) در این کشورها واردات، گسترش زیادی دارد.

۱) الف و پ ۲) پ و ت ۳) ب و ت ۴) الف و ت

۱۱۲- گسترش استعمارگری اروپاییان در چه زمانی صورت گرفت و از چه دورانی نهضت‌های استقلال‌طلبانه در کشورهای مستعمره بیشتر شد و به‌تدریج، این کشورها به عضویت سازمان ملل متحد درآمدند؟

۱) از قرن ۱۸ میلادی با وقوع انقلاب صنعتی ـ پس از جنگ‌های جهانی اول و دوم

۲) در قرن‌های ۱۵ و ۱۶ میلادی با ورود به عصر اکتشافات جغرافیایی ـ با وقوع انقلاب صنعتی

۳) از قرن ۱۹ میلادی با سیطرهٔ اروپاییان بر کشورهایی نظیر هند ـ با ورود به عصر اکتشافات جغرافیایی

۴) در قرن ۱۶ و ۱۷ میلادی پس از جنگ جهانی دوم ـ پس از پایان جنگ سرد

۱۱۳- پس از کدام حادثه کشورهای جهان به دو بلوک شرق و غرب تقسیم شدند و یکی از مهم‌ترین ویژگی‌های این دوره چه بود؟

۱) جنگ جهانی اول ـ گسترش استعمارگری‌های اروپایی در جهان ۲) جنگ جهانی دوم ـ گسترش استعمارگری‌های اروپایی در جهان

۳) جنگ جهانی اول ـ گسترش شرکت‌های چندملیتی ۴) جنگ جهانی دوم ـ گسترش شرکت‌های چندملیتی

۱۱۴- به گزارش فائو، کدام کشورها به‌ترتیب از نظر میزان سوء تغذیه در جهان جزء کشورهای دارای «سوء تغذیهٔ بالا» و «خیلی بالا» هستند؟

۱) یمن ـ مغولستان ۲) چاد ـ زامبیا ۳) آفریقای مرکزی ـ اتیوپی ۴) زامبیا ـ نامبیا

۱۱۵- کدام گزینه دربارهٔ یکی از انواع کشاورزی تجاری (کشت غلهٔ تجاری) صحیح است؟

الف) در کشورهای آسیایی و افریقایی بخش عمدهٔ غذای مردم را غلات تشکیل می‌دهد.

ب) گندم از غلات مهم است که نقش مهمی در تأمین غذای جهان دارد و در شرایط آب و هوایی گرمسیری و نیمه گرمسیری و رطوبت هوا و آب زیاد کشت می‌شود.

ج) مزارع غلهٔ تجاری همیشه به صورت یک اتحادیهٔ بزرگ اداره می‌شود و در کنار آن‌ها، کارخانه‌هایی برای تبدیل بقایای برداشت غلات به خوراک دام ایجاد شده است.

د) میانگین تولید سالانهٔ غلات در جهان ۱/۵ میلیارد تن است که ایالات متحدهٔ امریکا حدود ۴۰ درصد ذرت جهان را تولید می‌کند.

۱) الف) صحیح ب) غلط ج) صحیح د) غلط ۲) الف) صحیح ب) غلط ج) غلط د) صحیح

۳) الف) غلط ب) صحیح ج) صحیح د) غلط ۴) الف) غلط ب) غلط ج) صحیح د) صحیح

پیام مشاوره‌ای: طبقه‌بندی فعالیت‌های اقتصادی، نواحی عمدهٔ کشاورزی در جهان و انواع کشاورزی تجاری از نکات مهم این مبحث هستند.

۱۱۶- به چه دلیلی کشاورزی یک فعالیت بسیار مهم اقتصادی محسوب می‌شود و «استخراج معدن» در کدام دسته از فعالیت‌های اقتصادی گنجانده می‌شود؟

۱) زیرا یکی از نیازها و نگرانی‌های مهم بشر امروز، تأمین غذا است. ـ فعالیت‌های نوع چهارم

۲) زیرا کشاورزی از گذشته‌های بسیار دور در شکل‌گیری سکونتگاه‌ها، اولین نوع فعالیت اقتصادی محسوب می‌شد. ـ فعالیت‌های نوع سوم

۳) زیرا امنیت غذایی جزء اهداف و برنامه‌های مهم همهٔ کشورها محسوب می‌شود. ـ فعالیت‌های نوع اول

۴) زیرا امروزه در اکثر نواحی جهان، کشاورزی فعالیت اقتصادی غالب محسوب می‌شود. ـ فعالیت‌های نوع اول

۱۱۷- کدام گزینه به‌ترتیب پاسخ درست سؤال‌های زیر می‌باشد؟

الف) پلانتیشن عبارت است از ...

ب) کدام محصول پلانتیشن محسوب نمی‌گردد؟

ج) در گذشته مزارع تجاری وسیع تک‌محصولی در کدام نواحی احداث می‌شد؟

د) بیشتر مزارع تک محصولی نواحی استوایی در چه نواحی واقع شده‌اند؟

۱) الف) زمین‌های وسیع کشاورزی که به تولید یک محصول خاص اختصاص دارد. ب) قهوه ج) نواحی مجاور استوا و در قاره‌های آسیا، آفریقا و آمریکای جنوبی د) در نزدیکی ساحل دریاها

۲) الف) زمین‌های وسیع کشاورزی که به تولید چند محصول خاص اختصاص دارد. ب) قهوه ج) جنوب ایالات متحده د) در نزدیکی بازارهای فروش

۳) الف) زمین‌های وسیع کشاورزی که به تولید یک محصول خاص اختصاص دارد. ب) گندم ج) جنوب ایالات متحده د) در نزدیکی ساحل دریاها

۴) الف) زمین‌های وسیع کشاورزی که به تولید چند محصول خاص اختصاص دارد. ب) نیشکر ج) نواحی مجاور استوا و قاره‌های آسیا، آفریقا و آمریکای جنوبی د) در نزدیکی بازارهای فروش

۱۱۸- کدام گزینه دربارهٔ «بحران گرسنگی در جهان» صحیح است؟

۱) براساس گزارش فائو، کمتر از ۸۰۰ میلیون نفر در جهان به سوء تغذیه دچار هستند.

۲) کودکان در یک دههٔ اخیر، در کشورهایی چون زامبیا، ماداگاسکار، چاد و یمن با مشکل کمبود غذا دست به گریبان هستند.

۳) جنگ‌ها و مهاجرت‌های اجباری، بی‌عدالتی و توزیع نابرابر درآمدها، از جمله عوامل فقر و بی‌پولی و به‌دنبال آن گرسنگی محسوب می‌شوند.

۴) تغییرات آب و هوایی و وقوع خشکسالی، سیل، طوفان و نظایر آن موجب کاهش ذخیرهٔ جهانی غلات و ناتوانی در یادگیری و مرگ زودرس در همهٔ کشورهای جهان می‌شود.

۱۱۹- کدام نواحی هند به‌طور ویژه از نظر توسعهٔ صنعت اهمیت جهانی یافته است و کدام صنایع عمدتاً بر محور فناوری پیشرفته و استفاده از متخصصان و محققان قرار دارند؟

۱) دهلی و کلکته ـ های‌تِک‌ها
۲) کلکته و بمبئی ـ صنایع تخصصی (پلانتیشن‌ها)
۳) دهلی و بمبئی ـ صنایع تخصصی (پلانتیشن‌ها)
۴) کلکته و بمبئی ـ های‌تِک‌ها

۱۲۰- کدام گزینه پاسخ درست سؤال‌های زیر می‌باشد؟

الف) آرژانتین، برزیل و زلاندنو از مهم‌ترین مراکز کدام نوع کشاورزی تجاری در جهان هستند؟

ب) کدام عامل از روش‌های به کار رفته در انقلاب سبز، برای افزایش تولید کشاورزی نیست؟

ج) چه کشوری در پی انقلاب سبز موفق شد تولید کشاورزی خود را به چند برابر افزایش دهد؟

۱) الف) دامداری تجاری ب) افزایش صادرات محصولات اصلاح شده ج) فیلیپین

۲) الف) کشت تک‌محصولی تجاری ب) به کار بردن روش‌های علمی ج) آرژانتین

۳) الف) غلهٔ تجاری ب) بذرهای اصلاح شده ج) پاکستان

۴) الف) غلهٔ تجاری ب) کود و آفت‌کش‌های شیمیایی ج) پاکستان

جامعه‌شناسی [۲]

چالش‌های جهانی
(جهان دوقطبی، جنگ‌ها و تقابل‌های جهانی)
درس (۹) و (۱۰)
صفحه‌ی ۷۳ تا ۸۹
وقت پیشنهادی: ۱۰ دقیقه

هدف‌گذاری قبل از شروع هر درس در دفترچهٔ سؤال

لطفاً قبل از شروع پاسخ‌گویی به سؤال‌های درس **جامعه‌شناسی (۲)**، هدف‌گذاری چند از ۱۰ خود را بنویسید:
از هر ۱۰ سؤال به چند سؤال می‌توانید پاسخ صحیح بدهید؟
عملکرد شما در آزمون قبل چند از ۱۰ بوده است؟
هدف‌گذاری شما برای آزمون امروز چیست؟

چند از ۱۰ آزمون قبل	هدف‌گذاری چند از ۱۰ برای آزمون امروز

۱۲۱-کدام گزینه جاهای خالی زیر را به‌ترتیب کامل می‌کند؟

الف) لیبرالیسم قرن‌های ... را لیبرالیسم اولیه می‌نامند.

ب) نظریه‌پردازان لیبرال، ... را ضامن پیشرفت جامعه می‌دانستند.

پ) چالش‌های ... جهان غرب، ریشه در عقاید و ارزش‌های درونی آن جهان اجتماعی دارند.

۱) هجدهم و نوزدهم ـ آزادی فعالیت صاحبان سرمایه ـ ذاتی

۲) هفدهم و هجدهم ـ آزادی فعالیت صاحبان سرمایه ـ عارضی

۳) هجدهم و نوزدهم ـ کمک به مستمندان ـ عارضی

۴) هفدهم و هجدهم ـ کمک به مستمندان ـ ذاتی

۱۲۲-هر یک از عبارت‌های زیر به‌ترتیب نظر کدام شخصیت است؟

الف) افزایش دستمزد کارگران و رفاه آنان، موجب افزایش تولید نسل آن‌ها و پیدایش مشکلات بعدی می‌شود.

ب) کسانی که در فقر متولد می‌شوند، حق حیات ندارند.

پ) اگر حکومتگران ما بگذارند که سرمایه، پرسودترین راه خود را دنبال کند و استعداد و تلاش به پاداش طبیعی خود برسد، پیشرفت کشور به بهترین وجه تأمین خواهد شد.

۱) ریکاردو ـ ریکاردو ـ مالتوس

۲) ریکاردو ـ مالتوس ـ ریکاردو

۳) مالتوس ـ ریکاردو ـ مالتوس

۴) مالتوس ـ مالتوس ـ ریکاردو

۱۲۳-کدام گزینه از دیدگاه‌های اندیشه‌های سیاسی مارکس نیست و مارکس در نیمهٔ دوم قرن نوزدهم کدام دیدگاه را مورد نقد قرار داد و راه‌حل آن را چه می‌دانست؟

۱) از نظر مارکس، سوسیالیسم مرحله‌ای انتقالی برای رسیدن به کمونیسم است. ـ لیبرالیسم ـ مالکیت خصوصی

۲) جامعهٔ آرمانی مارکس، اقتصاد سرمایه‌داری و فردگرایی لیبرالیستی بود. ـ لیبرالیسم اقتصادی ـ انقلاب

۳) مارکس معتقد بود، سوسیالیسم و کمونیسم دو رویکرد جامعه‌گرا هستند. ـ اقتصاد سرمایه‌داری ـ تقسیم جهان به بلوک شرق و غرب

۴) از نظر مارکس، سوسیالیسم به مالکیت خصوصی معتقد است ولی آن را مطلق نمی‌داند. ـ لیبرالیسم ـ انقلاب

۱۲۴-چالش و نزاع بین بلوک شرق و غرب از چه نوعی بود و انتقاد جوامع سوسیالیستی از ... ، باعث شد این جوامع به چه شعارهایی روی بیاورند؟

۱) منطقه‌ای ـ لیبرالیسم ـ سکولاریسم و آزادی دنیوی

۲) جهانی ـ آزادی دنیوی ـ عدالت اقتصادی و توزیع مناسب ثروت

۳) درون یک فرهنگ و تمدن ـ لیبرالیسم اولیه ـ عدالت اجتماعی و توزیع مناسب ثروت

۴) بین فرهنگ‌های مختلف ـ کمونیست ـ قدرت و عدالت اقتصادی

۱۲۵-از نظر اگوست کنت، جنگ در فرهنگ و جامعهٔ جدید غربی، چگونه امری است و نظریهٔ ساموئل هانتینگتون، چه زمانی ارائه شد؟

۱) ذاتی ـ در زمان وقوع جنگ جهانی اول در نیمهٔ اول قرن بیستم

۲) عارضی ـ در زمان انقلاب صنعتی در قرن هجدهم

۳) تحمیلی ـ پس از فروپاشی بلوک شرق

۴) اجتماعی ـ در زمان وقوع جنگ جهانی اول و دوم و تقسیم جهان به دو بلوک شرق و غرب

پیام مشاوره‌ای: در تعیین درستی یا نادرستی گزاره‌ها، به قیدهای جملات توجه کنید.

۱۲۶-به‌ترتیب پاسخ سؤالات زیر در کدام گزینه آمده است؟

الف) عامل حذف جنگ از جهان پس از انقلاب صنعتی، از نظر اگوست کنت چیست؟

ب) نادرستی نظریهٔ کنت در قرن بیستم، چگونه نشان داده شد؟

ج) اولین‌بار در چه جنگی، از سلاح شیمیایی استفاده شد؟

۱) رشد علم تجربی و صنعت ـ وقوع انقلاب ۱۹۱۷ روسیه ـ جنگ جهانی دوم

۲) رشد علم تجربی و صنعت ـ وقوع جنگ‌های جهانی ـ جنگ جهانی اول

۳) تمام شدن رقابت‌های استعماری ـ وقوع انقلاب ۱۹۱۷ روسیه ـ جنگ جهانی دوم

۴) تمام شدن رقابت‌های استعماری ـ وقوع جنگ‌های جهانی ـ جنگ جهانی اول

۱۲۷-هر یک از موارد زیر، نتیجهٔ چیست؟

ـ شکل‌گیری چالش فقر و غنا در کشورهای غربی

ـ رونق اقتصاد وابسته به تسلیحات نظامی

ـ خودداری دولتمردان انگلیسی از مقابله با قحطی ایرلند

۱) لیبرالیسم اولیه ـ تداوم جنگ بین بلوک شرق و غرب ـ حاکمیت لیبرالیسم اقتصادی

۲) لیبرالیسم اولیه ـ رقابت کشورهای اروپایی در مناطق استعماری ـ نقد لیبرالیسم اولیه

۳) شکل‌گیری بلوک شرق ـ تداوم جنگ بین بلوک شرق و غرب ـ نقد لیبرالیسم اولیه

۴) شکل‌گیری بلوک شرق ـ رقابت کشورهای اروپایی در مناطق استعماری ـ حاکمیت لیبرالیسم اقتصادی

۱۲۸-به‌ترتیب کدام گزینه از مهم‌ترین عوامل وقوع جنگ های جهانی نبود و پس از جنگ جهانی دوم، میان برخی کشورهای پیرامونی چه شکلی از جنگ برقرار بود؟

۱) رقابت کشورهای اروپایی بر سر مناطق استعماری ـ جنگ گرم

۲) رقابت کشورهای اروپایی بر سر مناطق استعماری ـ جنگ سرد

۳) درگیری‌های مذهبی مسیحیان و یهودیان ـ جنگ سرد

۴) درگیری‌های مذهبی مسیحیان و یهودیان ـ جنگ گرم

۱۲۹-مفاهیم شمال و جنوب عمدتاً ... به‌کارگرفته شد، زیرا برخی اندیشمندان معتقد بودند که چالش اصلی ...

۱) در هنگام جنگ جهانی اول ـ بین بلوک شرق و غرب نیست.

۲) بعد از جنگ جهانی دوم ـ بین بلوک شرق و غرب است.

۳) در هنگام جنگ جهانی اول ـ بین کشورهای فقیر و غنی نیست.

۴) بعد از جنگ جهانی دوم ـ بین کشورهای فقیر و غنی است.

۱۳۰-هر یک از موارد زیر، به کدام‌یک از اصطلاحات سیاسی، مربوط است؟

ـ عدم محدودیت چالش فقر و غنا به ابعاد اقتصادی

ـ حل چالش‌های درونی کشورهای غربی از طریق بهره‌کشی از کشورهای غیرغربی

ـ آسان‌تر شدن انتقال ثروت از کشورهای غیرغربی به غرب

۱) توسعه‌یافته و عقب‌مانده ـ مرکز و پیرامون ـ استعمارگر و استعمارزده

۲) توسعه‌یافته و عقب‌مانده ـ شمال و جنوب ـ مرکز و پیرامون

۳) استعمارگر و استعمارزده ـ شمال و جنوب ـ استعمارگر و استعمارزده

۴) استعمارگر و استعمارزده ـ مرکز و پیرامون ـ مرکز و پیرامون

فلسفه

ابزارهای شناخت، نگاهی به تاریخچهٔ معرفت (تا ابتدای دورهٔ جدید اروپا)

درس (۷) و (۸) تا ابتدای دورهٔ جدید اروپا

صفحه‌ی ۵۰ تا ۶۳

وقت پیشنهادی: ۱۰ دقیقه

هدف‌گذاری قبل از شروع هر درس در دفترچهٔ سؤال

لطفاً قبل از شروع پاسخ‌گویی به سؤال‌های درس **فلسفه**، هدف‌گذاری چند از ۱۰ خود را بنویسید:

از هر ۱۰ سؤال به چند سؤال می‌توانید پاسخ صحیح بدهید؟

عملکرد شما در آزمون قبل چند از ۱۰ بوده است؟

هدف‌گذاری شما برای آزمون امروز چیست؟

چند از ۱۰ آزمون قبل	هدف‌گذاری چند از ۱۰ برای آزمون امروز

۱۳۱- پاسخ هر یک از یک از پرسش‌های زیر در کدام گزینه آمده است؟ (به‌ترتیب)

الف) کدام گزینه دربارهٔ شناخت حسی درست بیان شده است؟

ب) دایرهٔ شمول حقایقی که انسان با قوهٔ تفکر و تعقل درک می‌کند، کدام است؟

۱) یکی از نشانه‌های ارزش و اعتبار شناخت حسی، توانایی حس در شناخت تفاوت‌ها و تمایزهاست. ـ امور طبیعی و محسوس

۲) شناخت حسی به قدری دقیق و بدون خطاست که بر پایهٔ آن زندگی می‌کنیم و از اشیای طبیعی بهره می‌بریم و نیازهایمان را برطرف می‌سازیم. ـ امور محسوس و غیرمحسوس

۳) شناخت حسی به قدری دقیق و بدون خطاست که بر پایهٔ آن زندگی می‌کنیم و از اشیای طبیعی بهره می‌بریم و نیازهایمان را برطرف می‌سازیم. ـ امور طبیعی و محسوس

۴) یکی از نشانه‌های ارزش و اعتبار شناخت حسی، توانایی حس در شناخت تفاوت‌ها و تمایزهاست. ـ امور محسوس و غیرمحسوس

۱۳۲- به‌ترتیب وجه تسمیه شناخت شهودی چیست و کدام امر برای رسیدن به معرفت شهودی ضروری است؟

۱) انسان، حقیقت را با چشم خود می‌بیند ـ کسب بی‌واسطهٔ معرفت و حقیقت

۲) انسان، حقیقت را با چشم خود می‌بیند ـ تهذیب نفس و سیر و سلوک

۳) قلب انسان حقیقت را چنان در می‌یابد که گویا با چشم می‌بیند ـ تهذیب نفس و سیر و سلوک

۴) قلب انسان حقیقت را چنان در می‌یابد که گویا با چشم می‌بیند ـ کسب بی‌واسطهٔ معرفت و حقیقت

۱۳۳- شناخت ... یک معرفت ... است که با ابزار ... دریافت می‌شود.

۱) عقلی ـ با واسطه ـ حس و عقل

۲) حسی ـ با واسطه ـ عقل و قلب

۳) تجربی ـ بی‌واسطه ـ حس و تجربه

۴) شهودی ـ بی‌واسطه ـ قلب و دل

۱۳۴- در کدام گزینه گزارهٔ نادرستی بیان شده است؟

۱) پارمنیدس معتقد بود شناخت حسی اعتبار ندارد و به همین جهت حرکت وجود ندارد.

۲) پروتاگوراس اعتقاد داشت که اشیا، هر طوری که در هر نوبت به نظر من می‌آیند، در آن نوبت همان‌طور هستند و هر طور به نظر تو می‌آیند، برای تو نیز همان‌طور هستند.

۳) افلاطون معتقد بود شناخت عقلی بسیار مطمئن‌تر از شناخت حسی است و اموری که به وسیله عقل ادراک می‌شود، ارزش برتری دارند.

۴) فیلسوفان مسلمان معتقدند که عقل و حس و شهود و وحی هر کدام در جایگاه خود اعتبار دارند با این وجود می‌توان صرفاً با اتکا بر تجربه یا شهود قلبی یا وحی به معرفت فلسفی رسید.

۱۳۵- مفهوم کدام عبارت در رابطه با «وحی» صحیح است؟

۱) وحی یک شهود قلبی است که با دخل و تصرف پیامبر در اختیار بشر قرار می‌گیرد.

۲) انسان‌ها با تأمل و تدبر در کلام الهی می‌توانند بر همهٔ حقایق آن آگاهی یابند.

۳) دریافت‌کنندهٔ معارف وحیانی به صورت کلمات و عبارات، پیامبران و اولیاء الهی هستند.

۴) وحی الهی برترین شهود است و کلام الهی از طریق آن بر آخرین پیامبر نازل شده است.

پیام مشاوره‌ای: برای تسلط کامل بر انواع ابزار شناخت بهتر است با نوشتن جداول مختلف به مقایسه تفاوت‌هایشان بپردازید.

۱۳۶- کدام گزینه درمورد یونان باستان نادرست است؟

۱) مسألهٔ شناخت، مورد توجه دانشمندان پیش از سقراط قرار گرفته بود.

۲) سوفسطائیان، اصل امکان شناخت واقعیت را زیر سؤال بردند.

۳) افلاطون با تدوین منطق، گام بزرگی در مقابله با سوفیست‌ها برداشت.

۴) هراکلیتوس معتقد بود ما وجود حرکت در این جهان را از طریق حس درمی‌یابیم.

۱۳۷- کدام فیلسوف مسلمان به صورت دقیق معرفت شهودی را توضیح داده است، اما از ارتباط آن با فلسفه سخنی نمی‌گوید؟

۱) ارسطو ۲) ابن‌سینا ۳) سهروردی ۴) ملاصدرا

۱۳۸- شیخ اشراق لقب ... است که شخصیتی مهم در فلسفه و ... بوده و نظام فلسفی خود را بر معرفت ... بنا نهاد.

۱) سهروردی ـ عرفان ـ شهودی ۲) ملاصدرا ـ مذهب ـ وحیانی

۳) سهروردی ـ دین ـ وحیانی ۴) ملاصدرا ـ سیاست ـ شهودی

۱۳۹- کدام گزینه دربارهٔ ملاصدرا نادرست است؟

۱) او راه شیخ اشراق را تکمیل کرد و به نحو مطلوبی از معرفت شهودی بهره برد.

۲) او تضاد و تناقض میان داده‌های مستدل و یقینی عقل و معارف وحیانی را نشان داد.

۳) او پایهٔ بحث‌های علمی و فلسفی خود را روی پیوند میان عقل و کشف و شرع گذاشت.

۴) ریشهٔ برخی نظرات او در کلمات معلم ثانی، ابن‌سینا، شیخ اشراق و خواجه نصیر طوسی به چشم می‌خورد.

۱۴۰- کتاب وحی یا شعور مرموز از آثار چه کسی است؟

۱) علامه طباطبایی ۲) افلاطون ۳) ارسطو ۴) کانت

روان‌شناسی

تفکر (۱) حل مسئله

کل درس (۵)

صفحه‌ی ۱۱۲ تا ۱۳۳

وقت پیشنهادی: ۱۵ دقیقه

هدف‌گذاری قبل از شروع هر درس در دفترچهٔ سؤال

لطفاً قبل از شروع پاسخ‌گویی به سؤال‌های درس **روان‌شناسی**، هدف‌گذاری چند از ۱۰ خود را بنویسید:
از هر ۱۰ سؤال به چند سؤال می‌توانید پاسخ صحیح بدهید؟
عملکرد شما در آزمون قبل چند از ۱۰ بوده است؟
هدف‌گذاری شما برای آزمون امروز چیست؟

چند از ۱۰ آزمون قبل	هدف‌گذاری چند از ۱۰ برای آزمون امروز

۱۴۱- کدام گزینه مبین پاسخ صحیح پرسش‌های زیر است؟

الف) کدام عامل در جریان حل مسئله احتمال انتخاب راه‌حل بهتر را افزایش می‌دهد؟

ب) چرا در هنگام بروز مسئله امکان دستیابی فوری به هدف مشخص وجود ندارد؟

ج) چه زمانی افراد احساس مسئله می‌کنند؟

۱) الف) جدیت فرد ب) به‌دلیل امکانات و توانمندی‌های محدود ج) وقتی هدف روشن نباشد.

۲) الف) جدیت فرد ب) به‌دلیل وجود موانع مشخص ج) زمانی که بدانند هدف چیست.

۳) الف) هدفمندی فرد ب) به‌دلیل وجود موانع مشخص ج) زمانی که بدانند هدف چیست.

۴) الف) هدفمندی فرد ب) به‌دلیل امکانات و توانمندی‌های محدود ج) وقتی هدف روشن نباشد.

۱۴۲- به‌ترتیب «مورد قبول همگانی»، «مبتنی بر محاسبات ذهنی» و «تابع احساس و نظرات شخصی» از ویژگی‌های کدام‌یک از روش‌های حل مسئله است؟

۱) اکتشافی ـ تحلیلی ـ اکتشافی ۲) تحلیلی ـ تحلیلی ـ اکتشافی

۳) اکتشافی ـ تحلیلی ـ تحلیلی ۴) تحلیلی ـ اکتشافی ـ تحلیلی

۱۴۳- چه تعداد از گزاره‌های زیر درست می‌باشد؟

ـ روش اکتشافی با خطا همراه است.

ـ به اثر نادیده گرفتن حل مسئله برای مدت زمانی مشخص، «اثر نهفتگی» می‌گویند.

ـ بن‌بست، زمانی ایجاد می‌شود که حل‌کنندهٔ مسئله با نگاه فعلی قادر به حل آن مسئله نباشد.

ـ نوع نگاه دانشمندان به مسائل با افراد عادی بسیار شبیه بوده ولی علم آن‌ها به حل مسئله کمک می‌کند.

۱) یک ۲) چهار ۳) دو ۴) سه

۱۴۴- همهٔ موارد کدام گزینه از ویژگی‌های روش اکتشافی نیست؟

الف) نیاز به پردازش عمیق اطلاعات ندارد.

ب) در حداقل زمان به راه‌حل می‌رسند.

پ) از قواعد مشخصی تبعیت می‌کند.

ت) اعتبار راه‌حل این روش با گذشت زمان به شدت متزلزل می‌شود.

ث) با اجرای آن دست‌یابی به نتیجه و راه‌حلی درست تضمین شده است.

۱) الف و پ ۲) پ و ث ۳) ث و ت ۴) ب و پ

۱۴۵- مریم در درس ریاضی ضعیف است. او برای حل این مسئله تصمیم می‌گیرد، روزی ۳ ساعت بیش‌تر درس ریاضی را تمرین کند. هفته اول نمی‌تواند تصمیم خود را عملی کند. مادرش به او پیشنهاد می‌کند که روز اول یک ساعت بیش‌تر بخواند، روز دوم یک ساعت و نیم، روز سوم دو ساعت و به همین صورت ادامه دهد تا به ۳ ساعت مطالعه بیش‌تر برسد. مادرِ مریم برای حل این مسئله چه روشی پیشنهاد کرده است؟

۱) بارش مغزی ۲) شروع از آخر

۳) کاهش تفاوت وضعیت موجود با وضعیت مطلوب ۴) خرد کردن مسئله

پیام مشاوره‌ای: برای تسلط بهتر به روش‌های حل مسئله بهتر است به جای تأکید صرف بر قواعد انتزاعی تمرکز خود را پیرامون مثال‌های عینی این روش‌ها افزایش دهید.

۱۴۶- صحیح یا غلط بودن عبارت‌های زیر در کدام گزینه به‌ترتیب آمده است؟

الف) روش شروع از آخر بیش‌تر، در حل مسائل ریاضی کاربرد دارد.

ب) افرادی که مدام در حالت فشار روانی قرار دارند، روش‌های کارآمد حل مسئله را نمی‌دانند.

پ) بسیاری از افرادی که احساس شکست می‌کنند، مشکلات عاطفی جدی دارند.

ت) روش مهندسی معکوس نمونه‌ای از روش بارش مغزی است.

۱) ص ـ غ ـ غ ـ ص ۲) غ ـ ص ـ ص ـ غ ۳) ص ـ ص ـ غ ـ غ ۴) ص ـ ص ـ غ ـ ص

۱۴۷- کدام گزینه در ارتباط با مراحل حل مسئله نادرست است؟

۱) در تشخیص مسئله، بهتر است دیگران نقش راهنما را داشته باشند و فرد خود آن را شناسایی کند.

۲) تصور مبهم از یک مسئله، به راه‌حل‌های منطقی درست منجر می‌شود.

۳) افرادی که مسائل را به خوبی حل می‌کنند، دوست دارند روش‌های قبلی خود را بهبود بخشند.

۴) راه‌حل انتخاب شده را باید ارزیابی کرد تا ملاک روشنی برای فهم موقعیت داشته باشیم.

۱۴۸- به‌ترتیب مرحلهٔ دوم ... و مرحلهٔ چهارم حل مسئله ... است.

۱) ارزیابی راه‌حل ـ بازبینی و اصلاح راه‌حل ۲) به‌کارگیری راه‌حل مناسب ـ انتخاب راه‌حل‌های جایگزین

۳) ارزیابی راه‌حل ـ انتخاب راه‌حل‌های جایگزین ۴) به‌کارگیری راه‌حل مناسب ـ بازبینی و اصلاح راه‌حل

۱۴۹- وجه تمایز یادگیری حاصل از حل مسئله در مقایسه با سایر یادگیری‌ها در چه عاملی است؟

۱) دست‌یابی به اصول تخصصی حل هر مسئله ۲) قابل تعمیم بودن این یادگیری

۳) ارائهٔ تمام راه‌حل‌های احتمالی ۴) عدم وجود ابهام در نتیجه‌گیری

۱۵۰- کدام‌یک از موارد زیر از شاخص‌های تقسیم یک مسئله به دو گروه «خوب تعریف شده» و «خوب تعریف نشده» است؟

۱) تعریف دقیق موضوع و هدف ۲) امکان تضمین دستیابی یا عدم دستیابی به روش مناسب

۳) فهرست راهبردهای در دسترس یا اقدامات غیرقابل دسترس ۴) شناسایی موقعیت اولیه

۱۵۱- کیفیت سوال‌های کدام درس عمومی در آزمون امروز بهتر بود؟

۱) فارسی و نگارش (۲) ۲) عربی، زبان قرآن (۲) ۳) دین و زندگی (۲) ۴) زبان انگلیسی (۲)

۱۵۲- کیفیت سوال‌های کدام درس اختصاصی در آزمون امروز بهتر بود؟

۱) ریاضی و آمار (۲) ۲) علوم و فنون ادبی (۲) ۳) تاریخ (۲) ۴) فلسفه

عملکرد پشتیبان

دانش‌آموزان گرامی؛ لطفاً در هنگام پاسخ‌گویی به سؤال‌های زیر، به شماره‌ی سؤال‌ها دقت کنید.

گفت‌و گو با پشتیبان دربارهٔ هدف‌گذاری دو درس

۲۸۹- آیا پشتیبان شما در تماس تلفنی خود با شما دربارهٔ هدف‌گذاری ۲ درس گفت‌وگو کرد؟

۱) خیر، در این نوبت دربارهٔ هدف‌گذاری ۲ درس صحبت نکردیم.
۲) پشتیبان با من تماس تلفنی نگرفت.
۳) گفت‌وگوی ما دربارهٔ هدف‌گذاری ۲ درس، از لحاظ زمان کافی و از لحاظ کیفیت کاملاً مؤثر بود.
۴) پشتیبان با من دربارهٔ هدف‌گذاری ۲ درس صحبت کرد.

تمـــاس تلفنـــی پشتیبـــان

۲۹۰- آیا پشتیبان شما از آزمون گذشته تاکنون با شما تماس تلفنی گرفته است؟

۱) خیر، ایشان تماس تلفنی نگرفتند.
۲) بله، ایشان تماس تلفنی گرفتند.
۳) بله، تماس تلفنی ایشان از لحاظ زمانی(در حد ۵ دقیقه) واز لحاظ محتوا در حد خوب و کافی بود.
۴) بله، تماس تلفنی ایشان از لحاظ زمانی(بیش از ۵ دقیقه) واز لحاظ محتوا در حد عالی بود.

تماس تلفنی:چه زمانـــی؟

۲۹۱- پشتیبان چه زمانـی با شما تماس گرفت؟

۱) در زمان مناسب طبق توافق قبلی(قبلا در مورد روز و ساعت تماس توافق کرده بودیم)
۲) در زمان مناسب تماس گرفت(البته قبلا در مورد روز و ساعت تماس توافق نکرده بودیم)
۳) در روز پنج شنبه(روز قبل از آزمون) تماس گرفت.
۴) در روز یا ساعت نامناسب تماس گرفت.

تماس تلفنی:چند دقیقه؟

۲۹۲- پشتیبان شما چند دقیقه با شما تماس تلفنی داشت؟

۱) یک دقیقه تا سه دقیقه ۲) ۳ دقیقه تا ۵ دقیقه ۳) بین ۵ تا ۱۰ دقیقه ۴) بیش از ۱۰ دقیقه

کلاس رفع اشکال

۲۹۳- آیا در کلاس رفع اشکال پشتیبان شرکت می کنید؟

۱) بله، امروز در کلاس رفع اشکال پشتیبان خودم شرکت خواهم کرد.
۲) بله، در کلاس پشتیبان دیگر شرکت خواهم کرد(زیرا به آن درس نیاز بیش تری دارم)
۳) پشتیبان من کلاس رفع اشکال برگزار می کند اما من امروز شرکت نمی کنم.
۴) پشتیبان من کلاس رفع اشکال برگزار نمی کند.

شـــروع به موقع

۲۹۴- آیا آزمون در حوزه‌ی شما به موقـع شروع می‌شود؟

۱) بله، هر دو مورد به موقع و دقیقاً سروقت آغاز می‌شود. ۲) پاسخ‌گویی به نظرخواهی رأس ساعت آغاز نمی‌شود.
۳) پاسخ‌گویی به سؤال‌های علمی رأس ساعت آغاز نمی‌شود. ۴) در هر دو مورد بی‌نظمی وجود دارد.

متأخـــرین

۲۹۵- آیا دانش‌آموزان متأخر در محل جداگانه متوقف می‌شوند؟

۱) خیر، متأسفانه تا زمان شروع آزمون (و حتی گاهی اوقات پس از آن) داوطلبان متأخر در حال رفت و آمد در سالن آزمون هستند.
۲) این موضوع تا حدودی رعایت می‌شود اما نه به طور کامل
۳) بله، افراد متأخر ابتدا متوقف می‌شوند و بعداً وارد حوزه می‌شوند اما در هنگام ورود، سروصدا و همهمه ایجاد می‌شود.
۴) بله، افراد متأخر بعداً وارد حوزه می‌شوند ضمناً برای آنان محل جداگانه‌ای در نظر گرفته شده و بی‌نظمی و سروصدا ایجادنمی‌شود.

مراقبـــان

۲۹۶- عملکرد و جدیت مراقبان آزمون امروز را چگونه ارزیابی می‌کنید؟

۱) خیلی خوب ۲) خوب ۳) متوسط ۴) ضعیف

پایان آزمون – ترک حوزه

۲۹۷- آیا در حوزه‌ی شما به داوطلبان قبل از پایان آزمون اجازه‌ی خروج زودهنگام داده می‌شود؟

۱) بله، قبل از پایان آزمون اجازه‌ی ترک حوزه داده می‌شود. ۲) گاهی اوقات
۳) به ندرت ۴) خیر، هیچ‌گاه

ارزیابی آزمـــون امروز

۲۹۸- به طور کلی کیفیت برگزاری آزمون امروز را چگونه ارزیابی می‌کنید؟

۱) خیلی خوب ۲) خوب ۳) متوسط ۴) ضعیف